HRADIŠTĚ A, DÚ38a, 06.06.2022,
Taktika a koncovky

první strana ze tří

1.

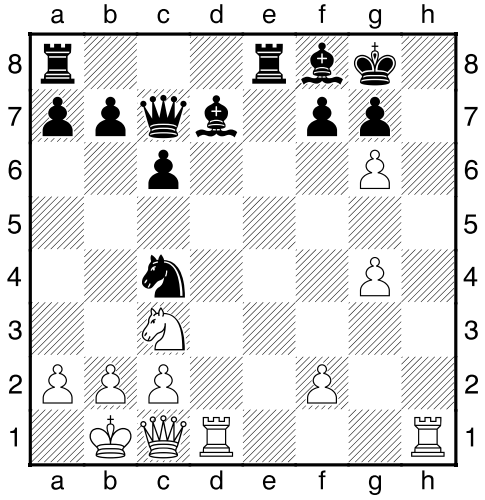

příklad Bílý na tahu (pš 3/54)

?

2.

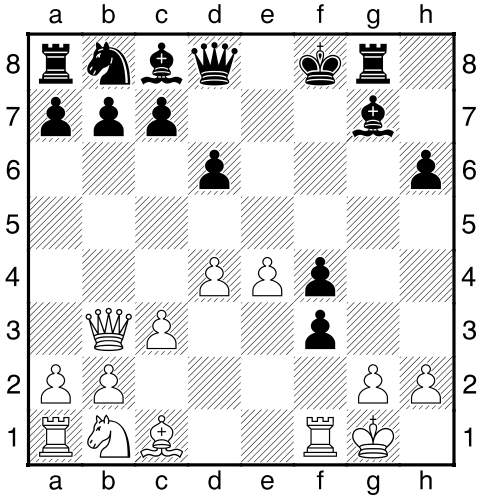

příklad Černý na tahu (pš 3/55)

?

3.

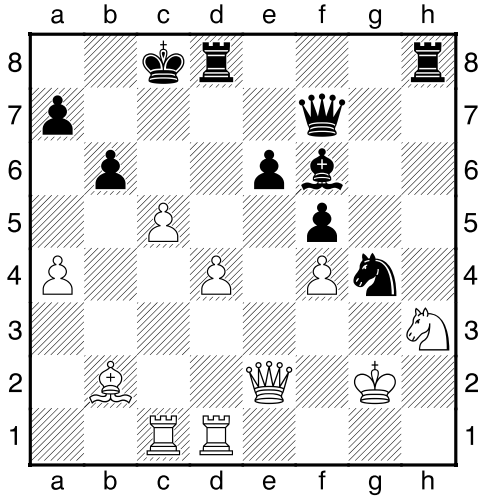

příklad Černý na tahu (pš x415)

?

4.

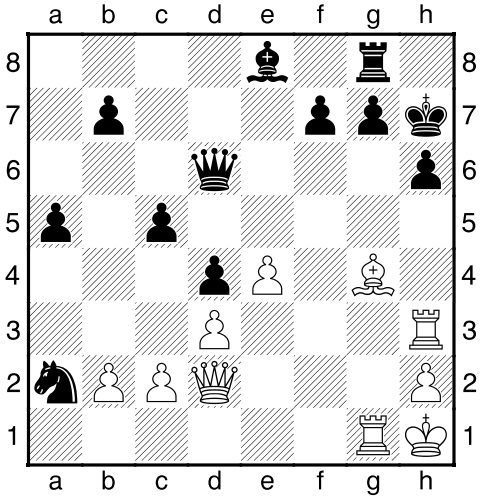

příklad Bílý na tahu (pš x072)

?

<u>HRADIŠTĚ A, DÚ38a, 06.06.2022,</u>
<u>Taktika a koncovky</u>
(ŠK Biolek 017,3)

!!! Pod každý diagram napište první tah a jak partie dopadne !!!

druhá strana ze tří

♔ :-)

♚ :-(

1.

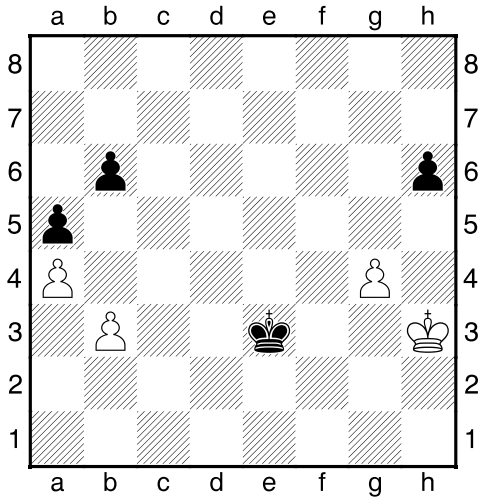

příklad Černý na tahu

2.

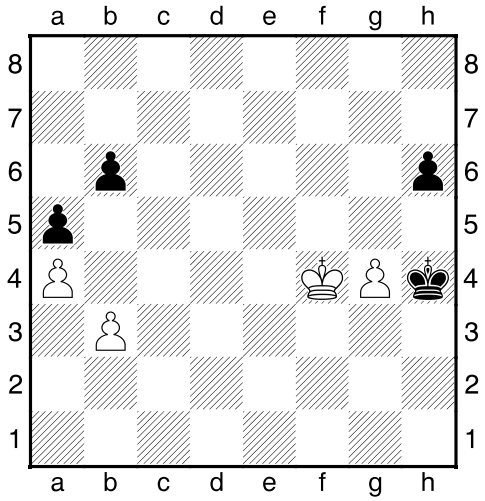

příklad Černý na tahu

3.

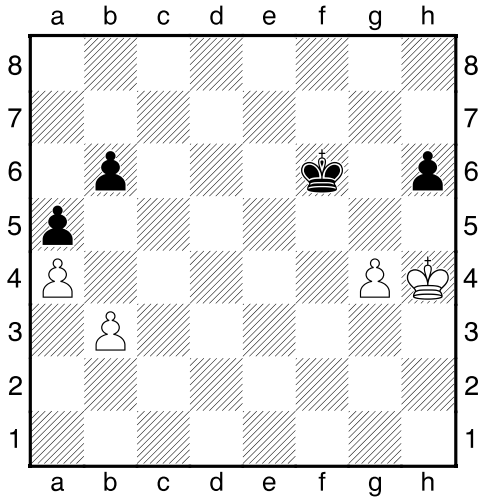

příklad Černý na tahu

4.

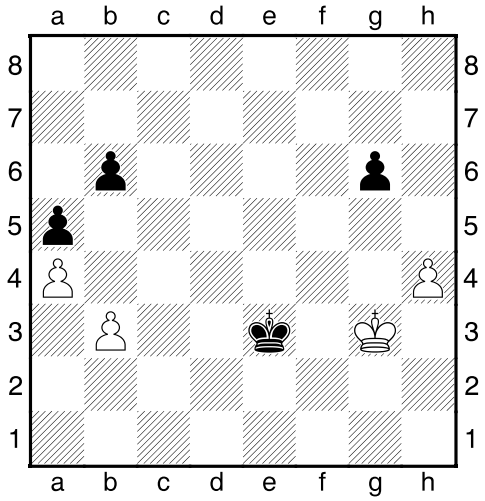

příklad Bílý na tahu

HRADIŠTĚ A, DÚ38a, 06.06.2022,
Taktika a koncovky
(ŠK Biolek 015,3)

!!! Pod každý diagram napište první tah a jak partie dopadne !!!

třetí strana ze tří

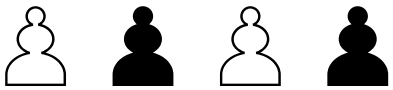

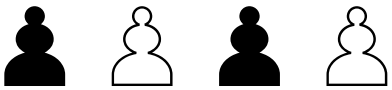

1.

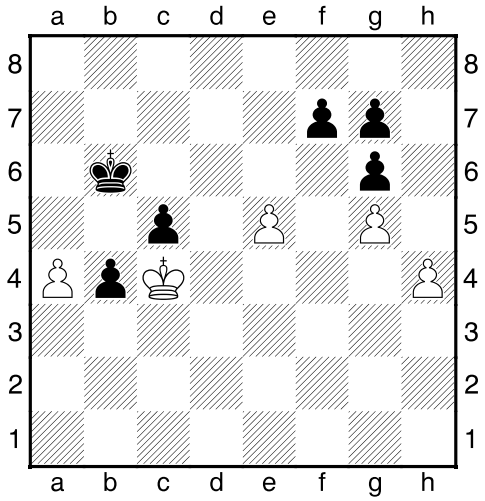

příklad Bílý na tahu

2.

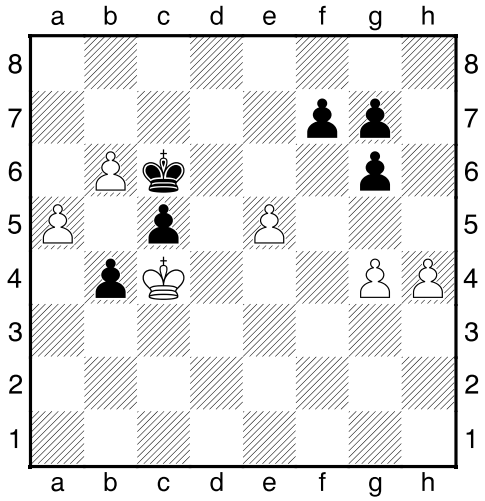

příklad Černý na tahu

3.

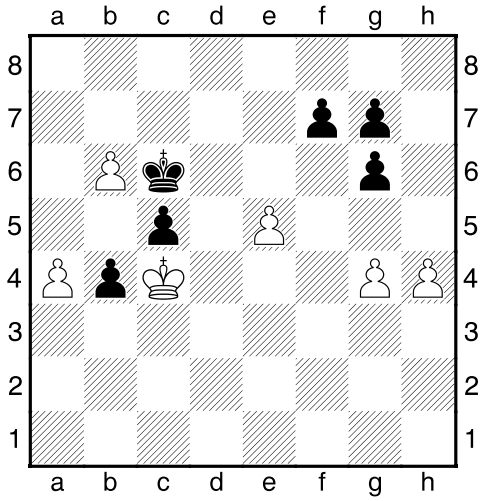

příklad Bílý na tahu

4.

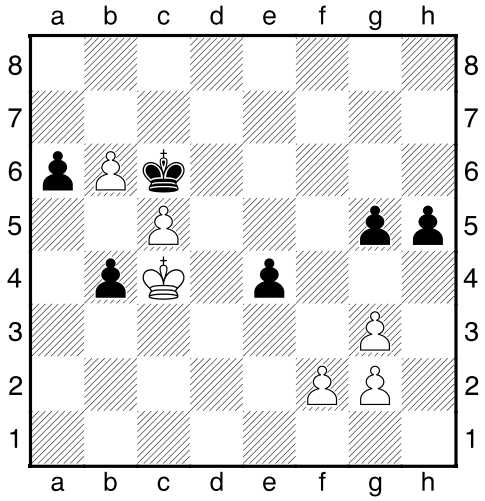

příklad Černý na tahu