My-Chess 38 (Těžké), 05.06.2023
Taktika a koncovky

1.

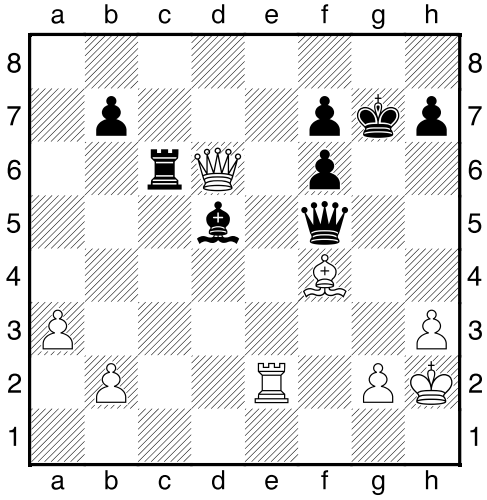

příklad Bílý na tahu (pš x197)

?

2.

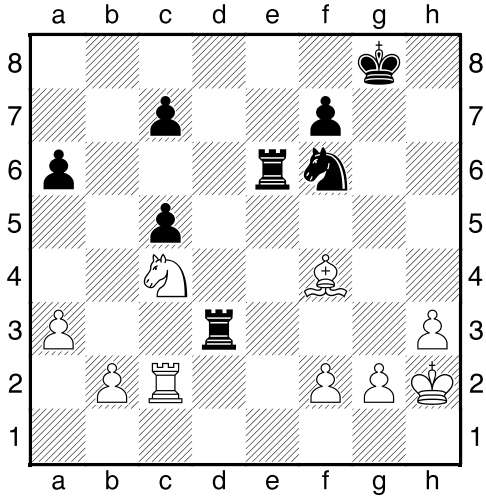

příklad Bílý na tahu (pš 4/107)

Bílý zahrál 1.Sxc7. Jak pokračoval černý?

3.

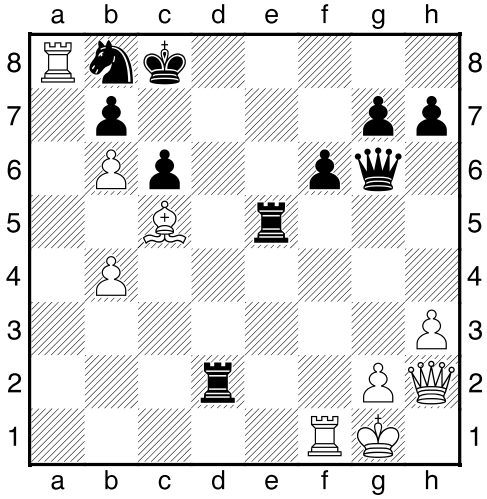

příklad Bílý na tahu (pš 4/20)

?

4.

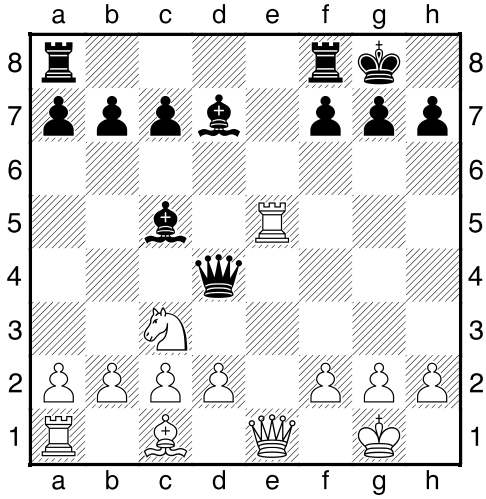

příklad Bílý na tahu (pš 1/138)

Bílý zahrál 1.Vd5. Jak pokračoval černý?

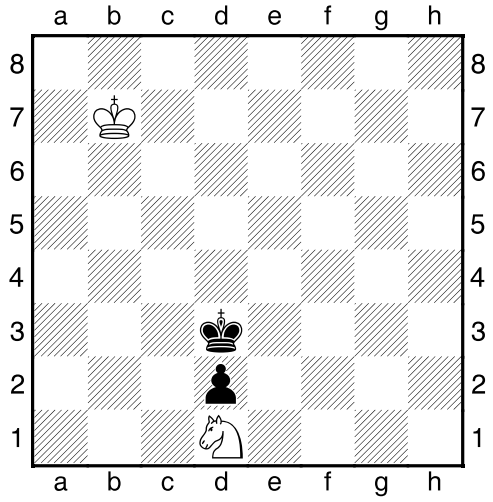

Černý na tahu

Co byste zahráli a jak partie dopadne?

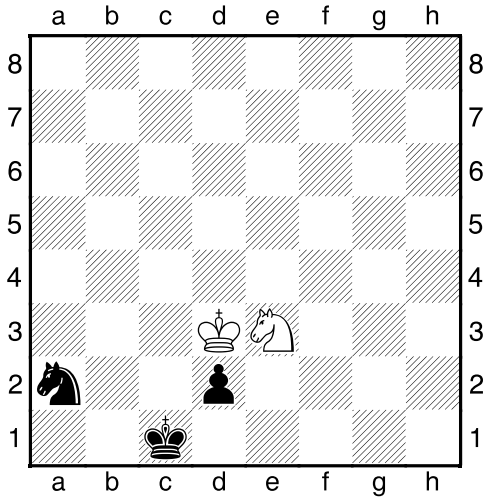

Černý na tahu

Co byste zahráli a jak partie dopadne?

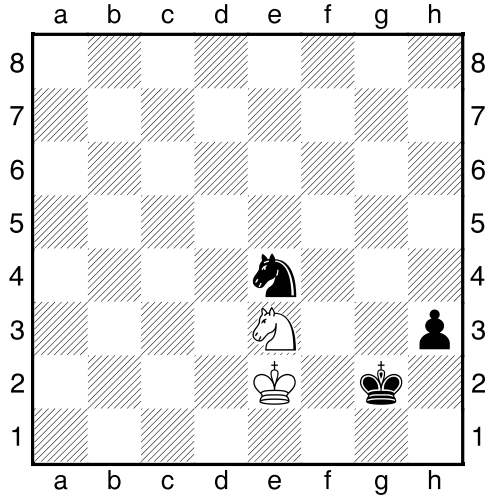

Černý na tahu

Co byste zahráli a jak partie dopadne?

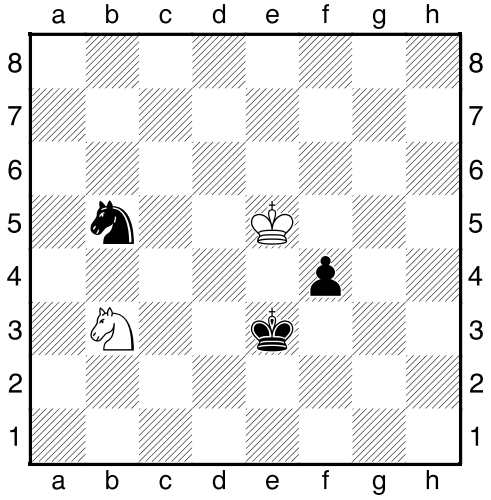

Černý na tahu

Co byste zahráli a jak partie dopadne?

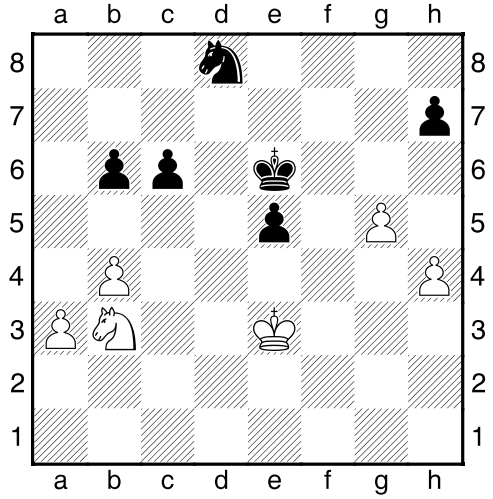

Bílý na tahu

Co byste zahráli a jak partie dopadne?

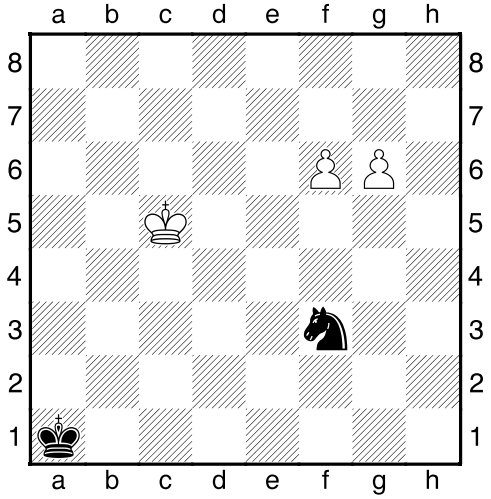

Černý na tahu

Co byste zahráli a jak partie dopadne?

Černý na tahu

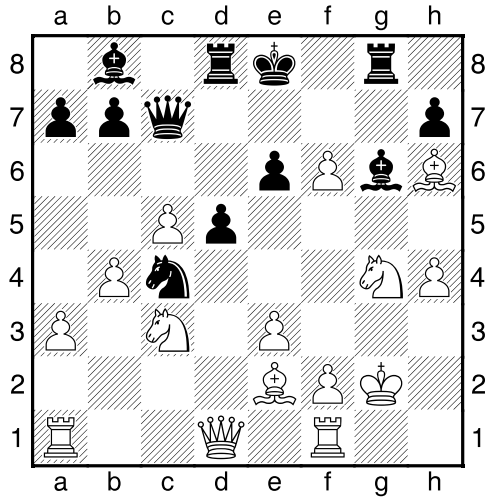

Černý na tahu

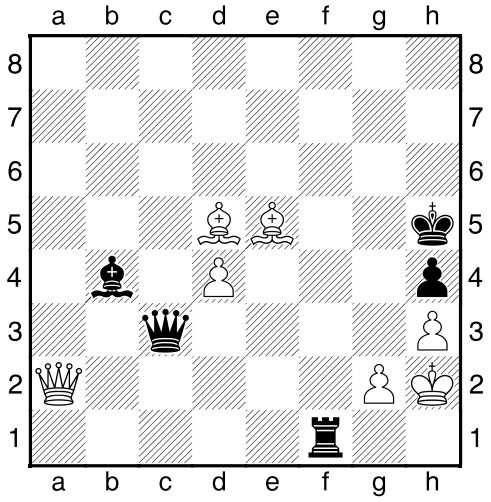

Černý na tahu

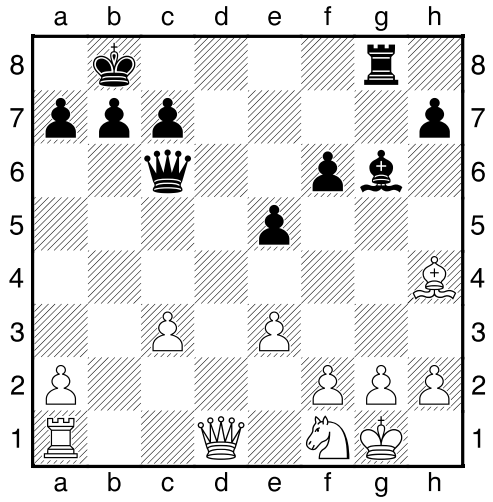

Černý na tahu

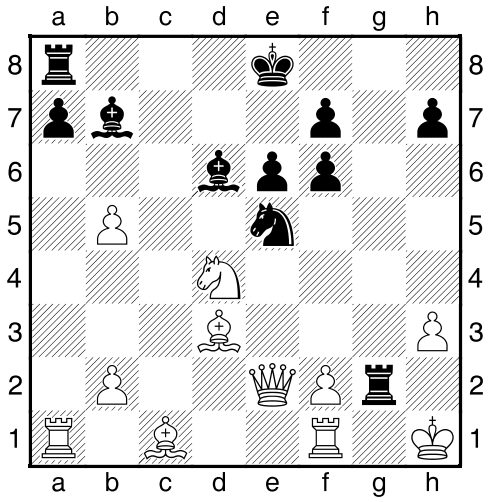

Černý na tahu

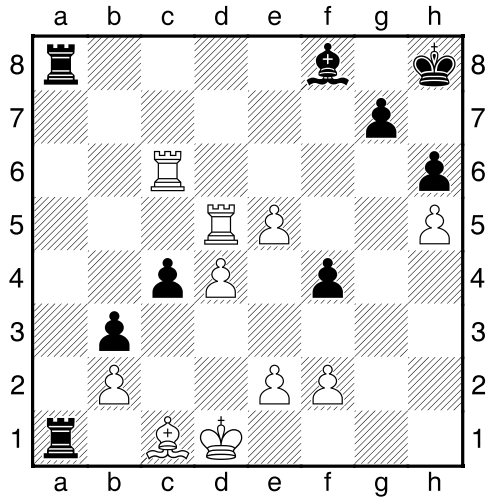

Černý na tahu

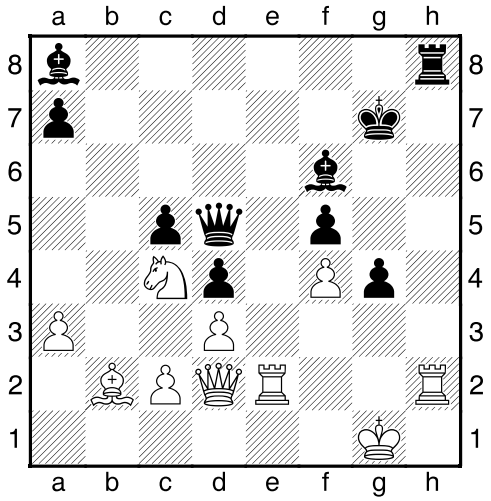