My-Chess 19 (Těžké), 23.01.2023
Taktika a koncovky

1.

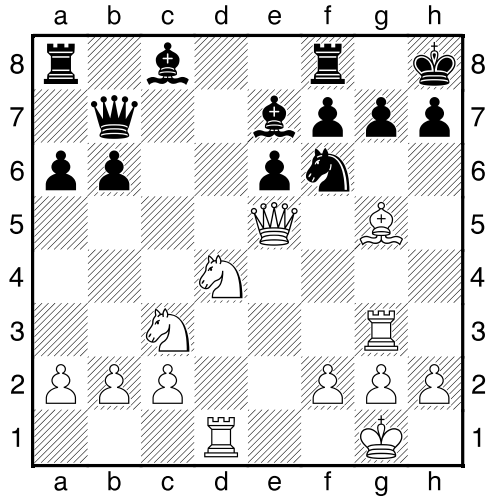

příklad Černý na tahu (pš 3/134)

Černý zahrál 1...Jd7. Jak pokračoval bílý?

2.

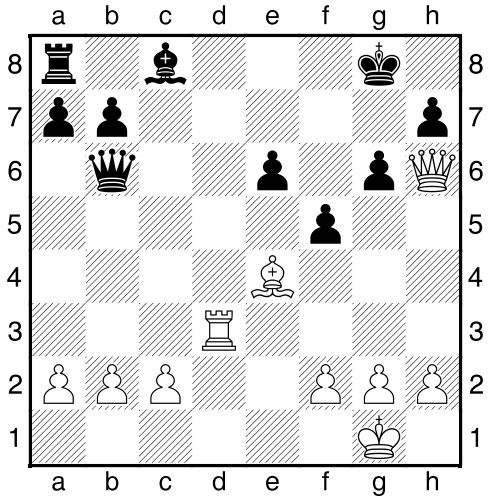

příklad Bílý na tahu (pš x130)

Doporučíte bílému 1.Sxb7 ?
Doložte svůj názor variantou.

3.

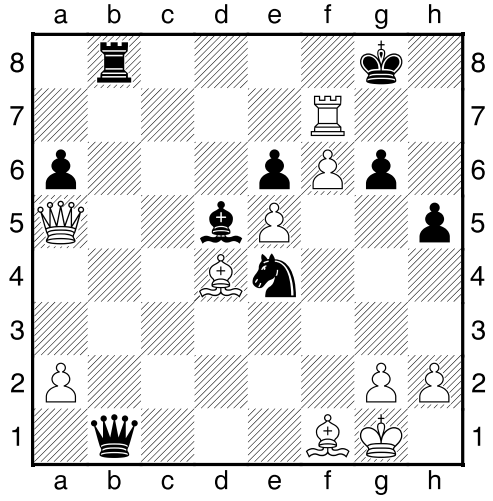

příklad Černý na tahu (pš x437)

?

4.

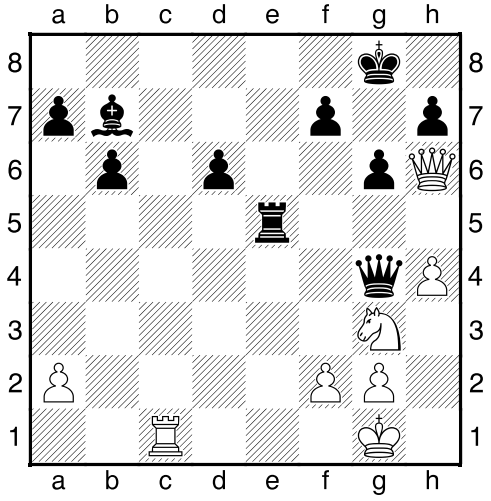

příklad Bílý na tahu (pš x382)

Bílý zahrál 1.Vc7, jak odpověděl černý?

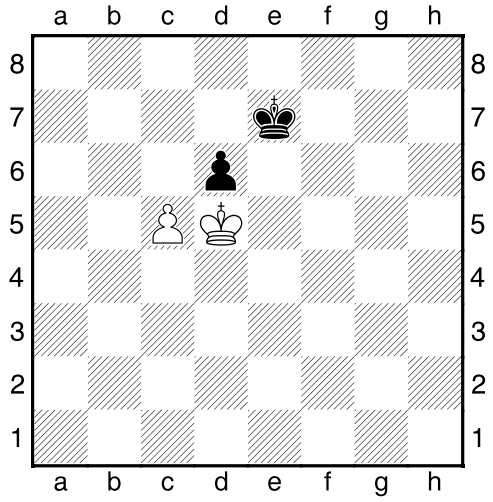

Bílý na tahu

Co byste zahráli a jak partie dopadne?

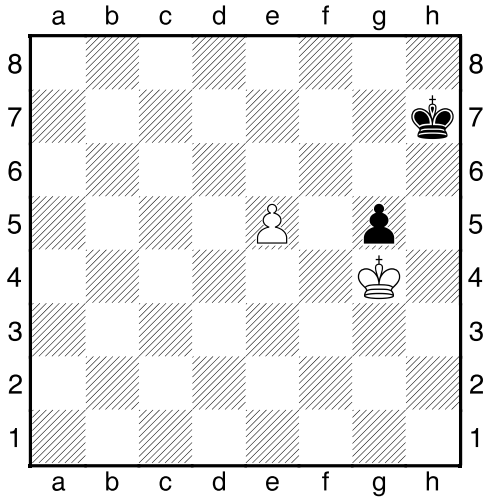

Bílý na tahu

Co byste zahráli a jak partie dopadne?

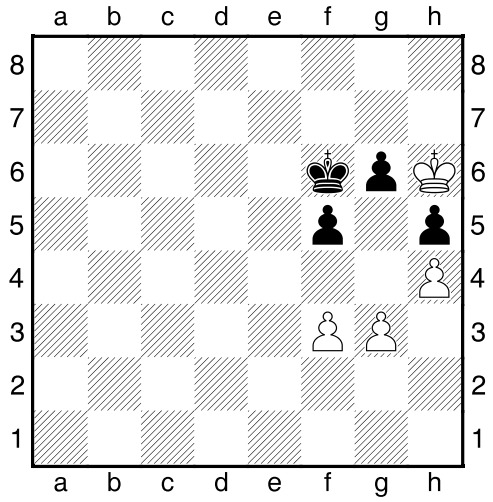

Bílý na tahu

Co byste zahráli a jak partie dopadne?

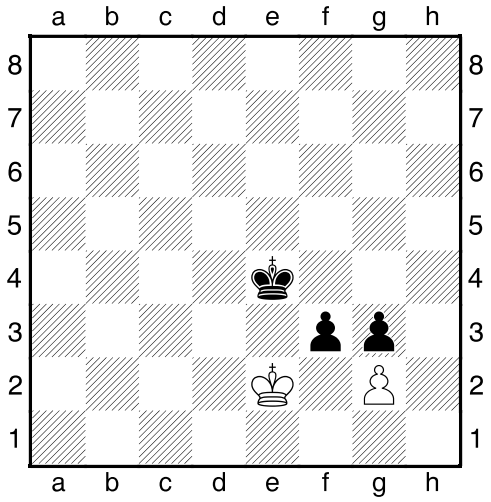

Bílý na tahu

Co byste zahráli a jak partie dopadne?

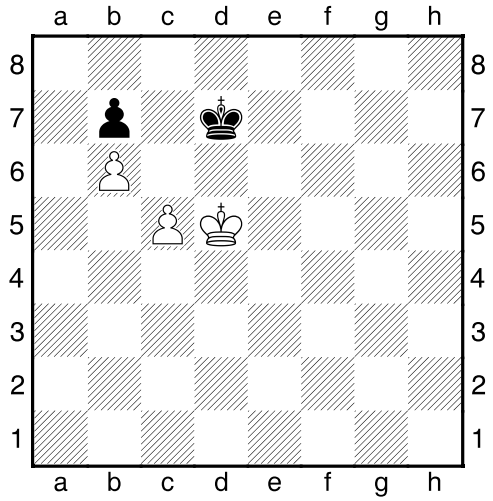

Bílý na tahu

Co byste zahráli a jak partie dopadne?

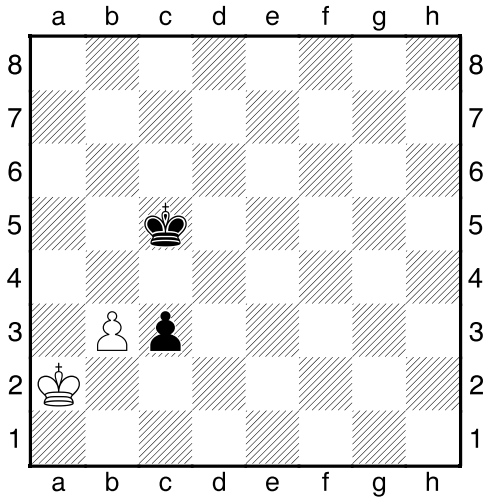

Černý na tahu

Co byste zahráli a jak partie dopadne?

Bílý na tahu

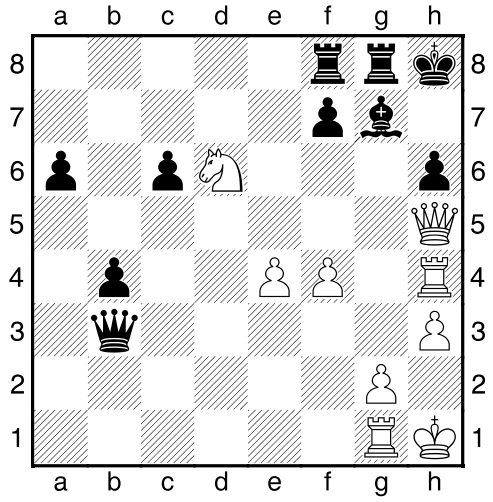

Bílý na tahu

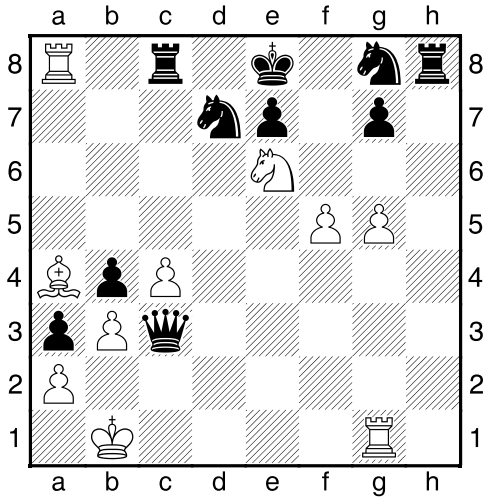

Bílý na tahu

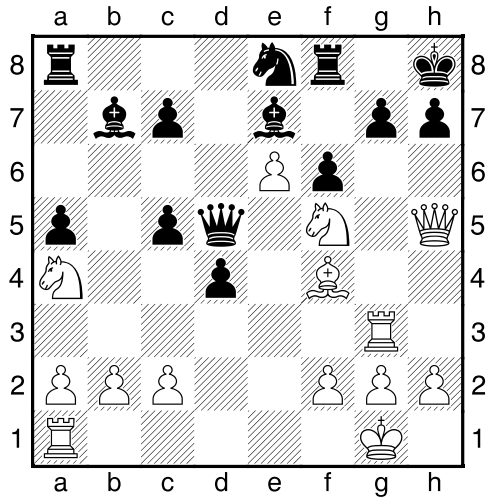

Bílý na tahu

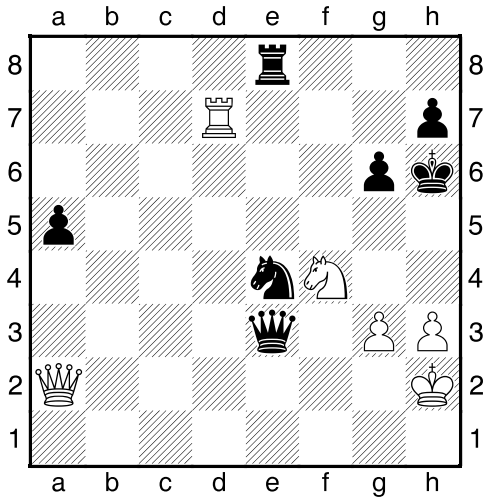

Bílý na tahu

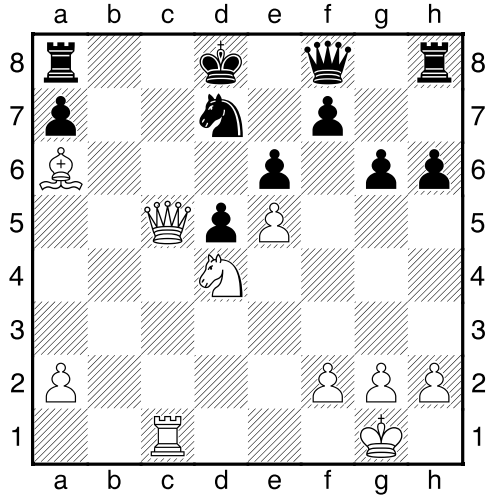

Bílý na tahu

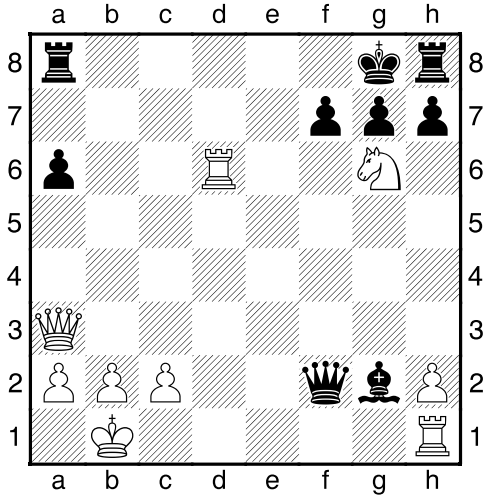