Bílý na tahu

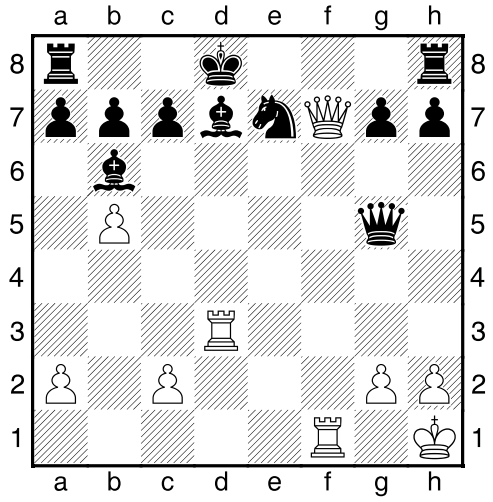

Bílý na tahu

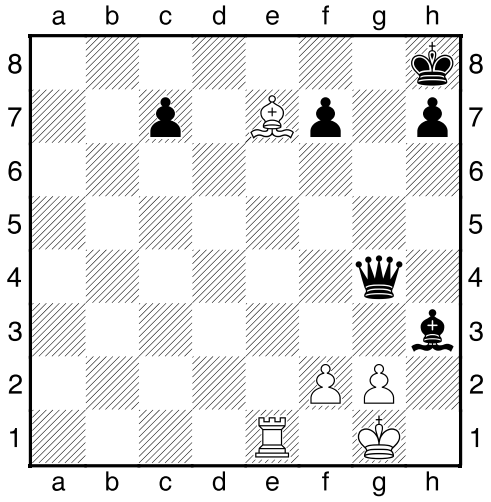

Bílý na tahu

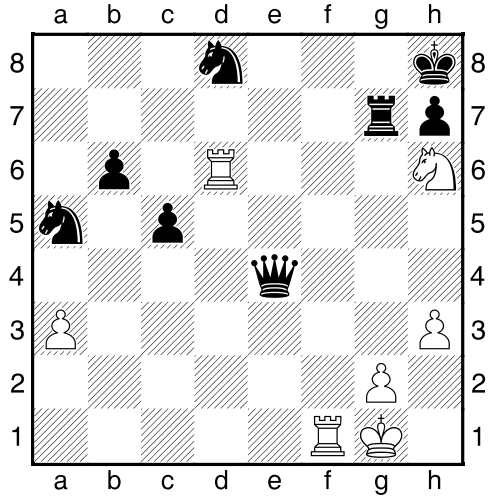

Bílý na tahu

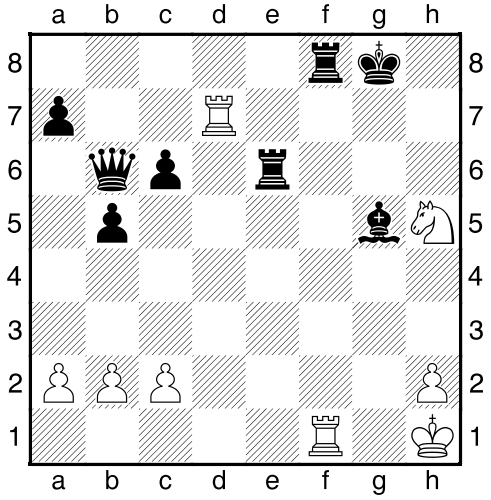

Bílý na tahu

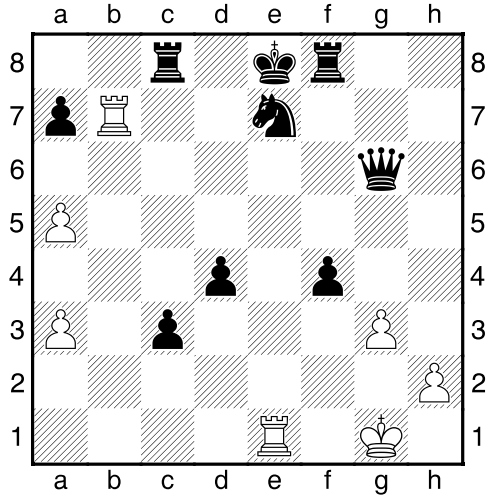

Bílý na tahu

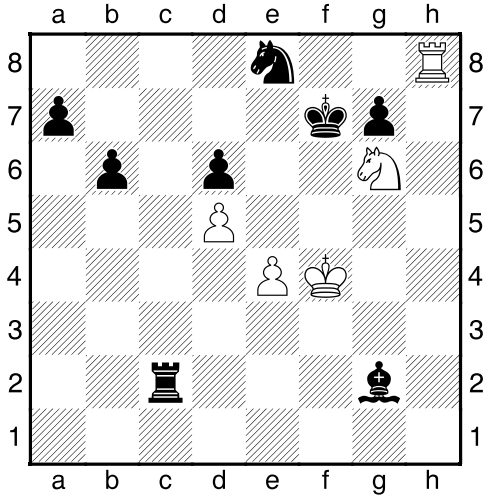

Bílý na tahu

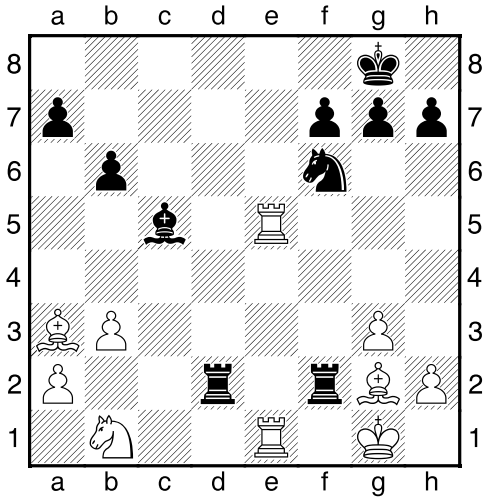

NÁPOVĚDA: 1.Ve8+

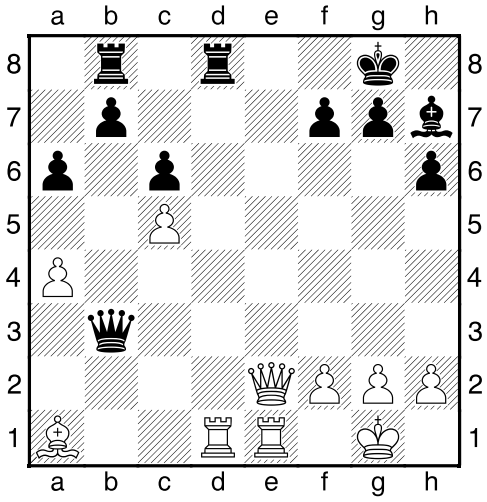

Bílý na tahu

NÁPOVĚDA: 1.Vxd8+

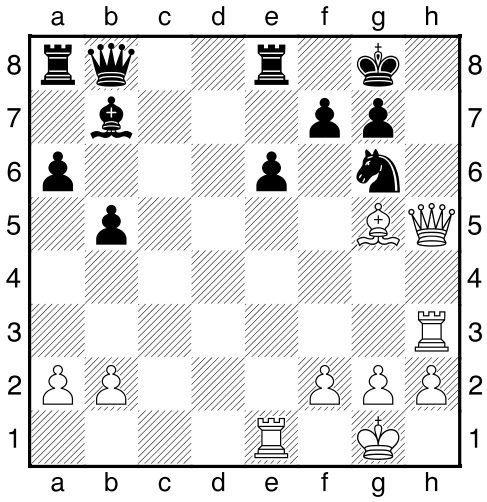

Bílý na tahu

NÁPOVĚDA: 1.Dh7+

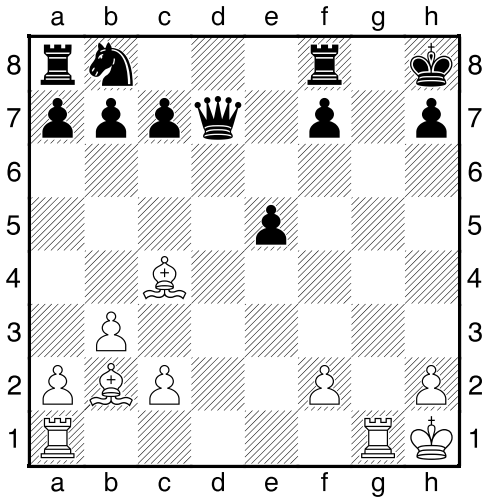

Bílý na tahu

NÁPOVĚDA: 1.Sxe5+

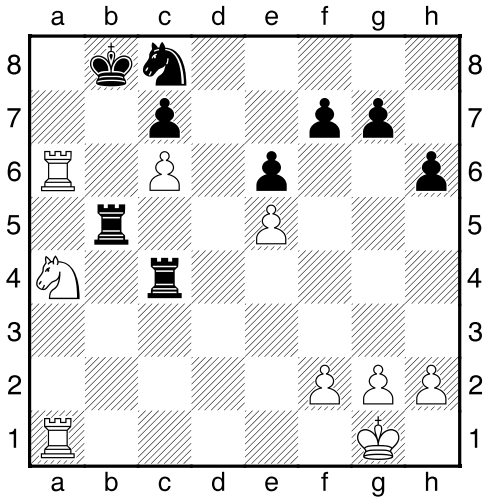

Bílý na tahu

NÁPOVĚDA: 1.Va8+

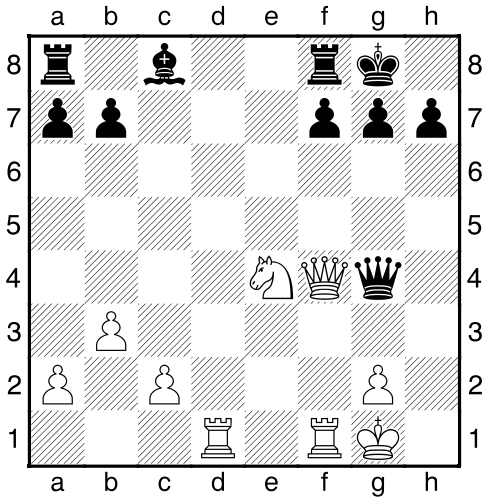

Bílý na tahu

NÁPOVĚDA: 1.Dxf7+

My-Chess 35 (Střední), 15.05.2023
Mezní pole
(ŠK Biolek 007,x)

!!! Pod každý diagram napište první tah a jak partie dopadne !!!

* * * ♙ * * *

* * * ♟ * * *

1.

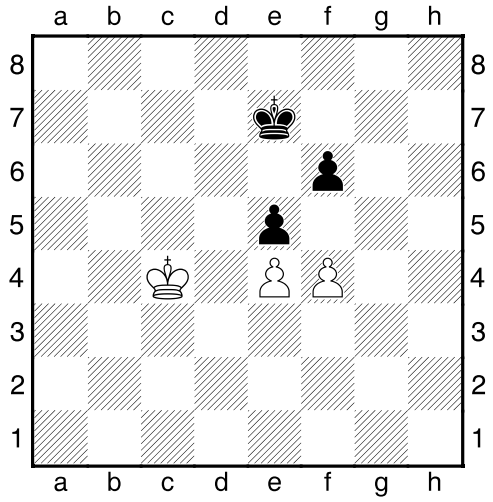

příklad Bílý na tahu

2.

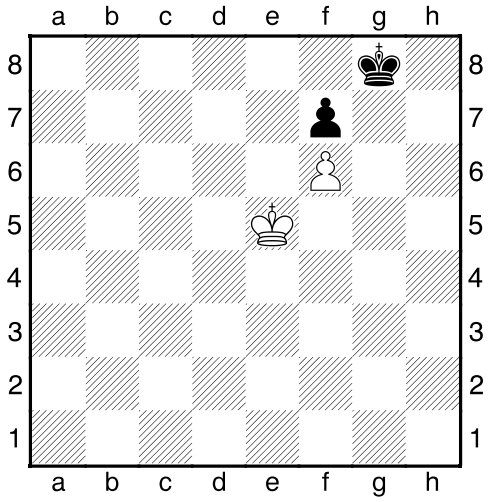

příklad Bílý na tahu

3.

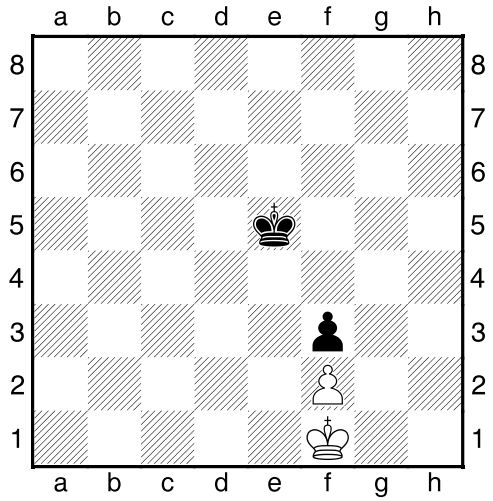

příklad Černý na tahu

4.

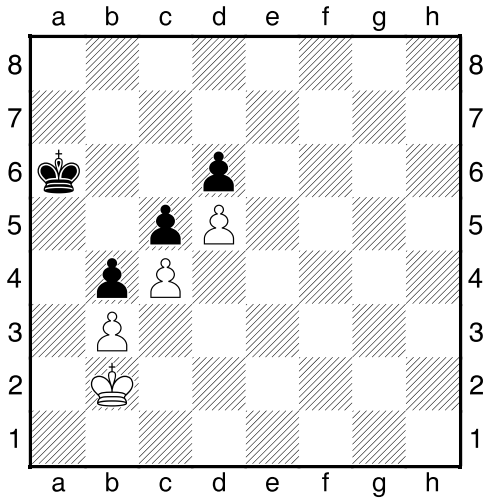

příklad Bílý na tahu