Bílý na tahu

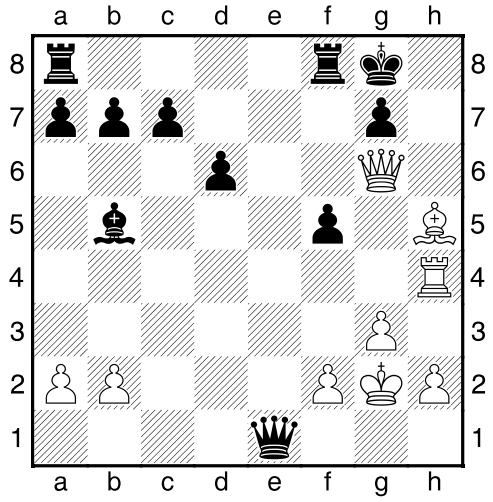

Bílý na tahu

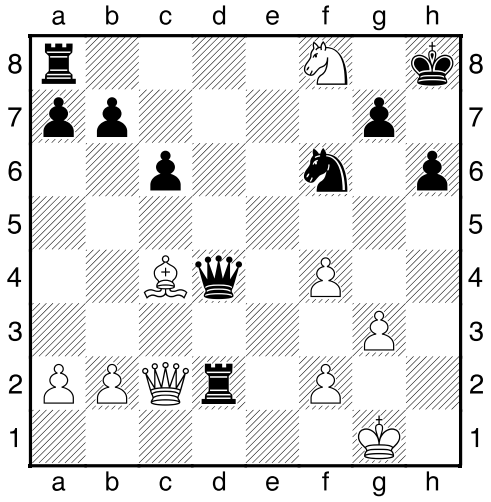

Bílý na tahu

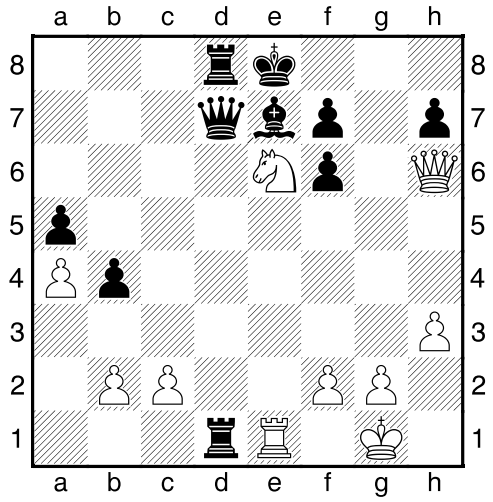

Bílý na tahu

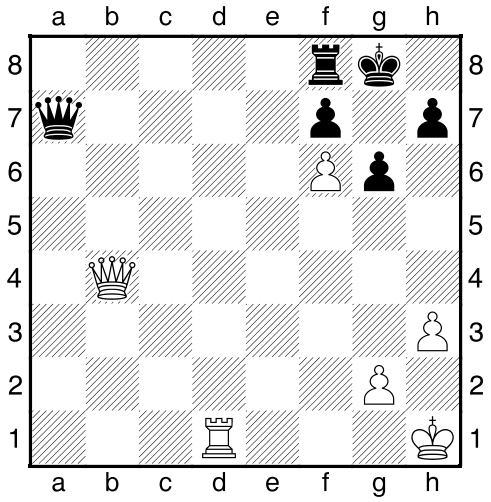

Bílý na tahu

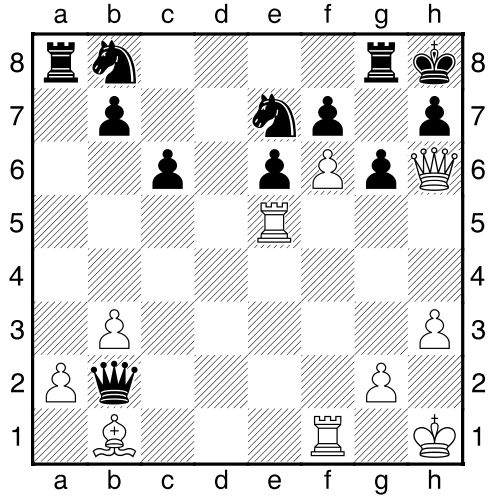

Bílý na tahu

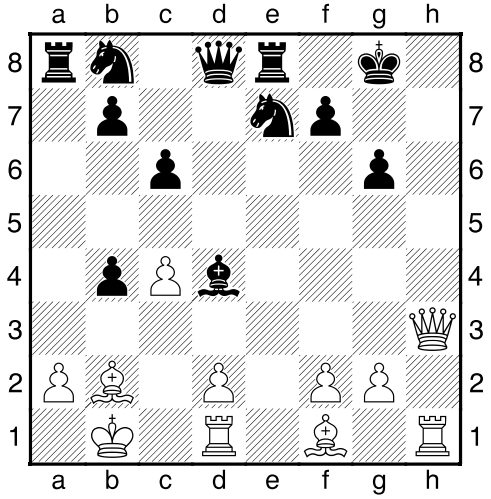

Bílý na tahu

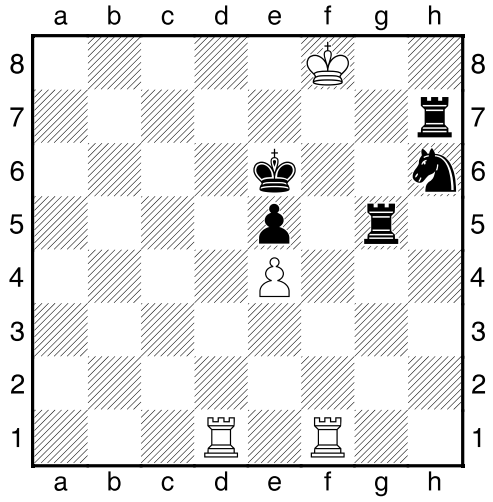

Bílý na tahu

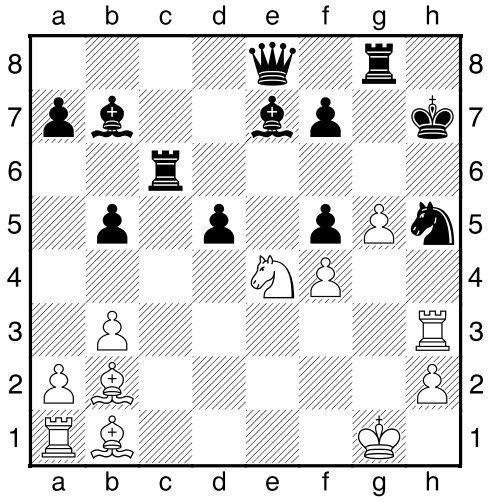

Bílý na tahu

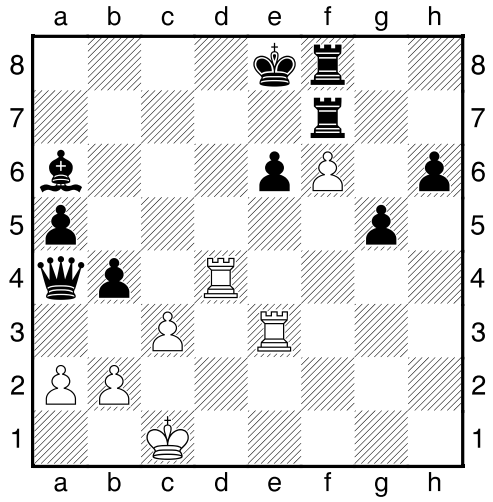

Bílý na tahu

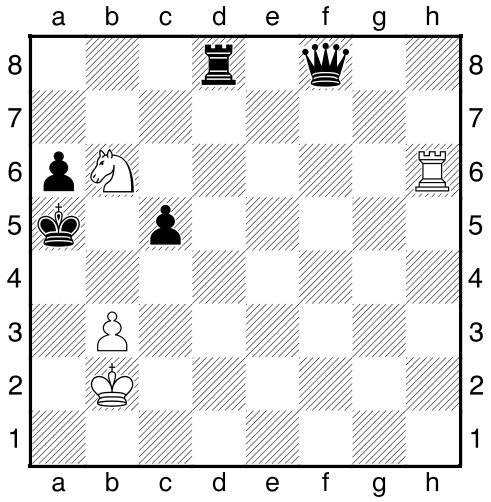

Bílý na tahu

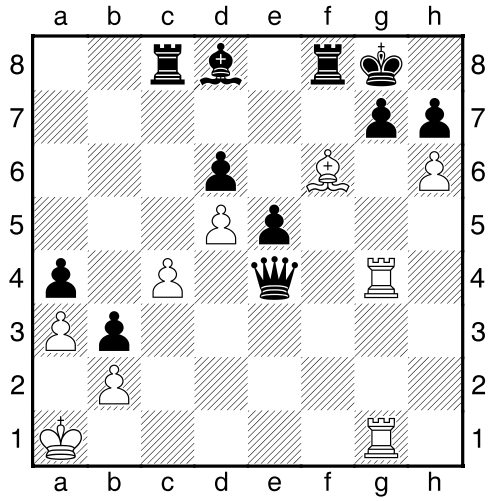

Bílý na tahu

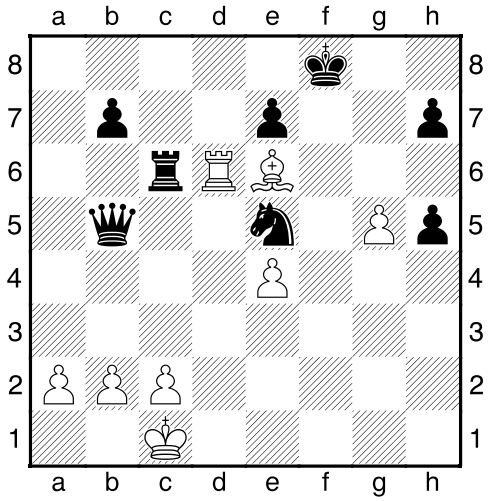

<u>HRADIŠTĚ C, DÚ12a, 22.11.2021,</u>
<u>Taktika a koncovky</u>
(ŠK Biolek 007,1)

!!! Ke každému pěšci napište nebo vyznačte jeho kritická pole !!!

♙

* * *

1.

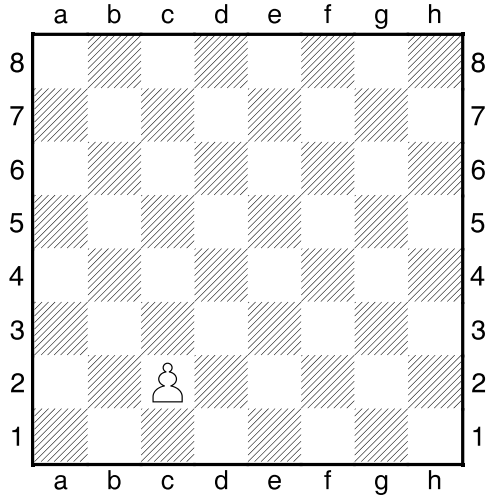

příklad Cvičná pozice

Vyznačte nebo napište KP pěšce c2.

2.

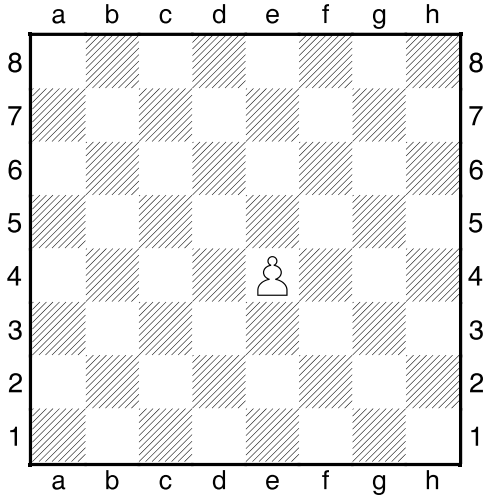

příklad Cvičná pozice

Vyznačte nebo napište KP pěšce e4.

3.

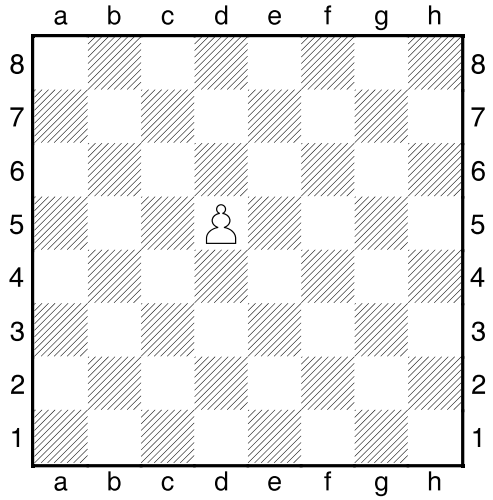

příklad Cvičná pozice

Vyznačte nebo napište KP pěšce d5.

4.

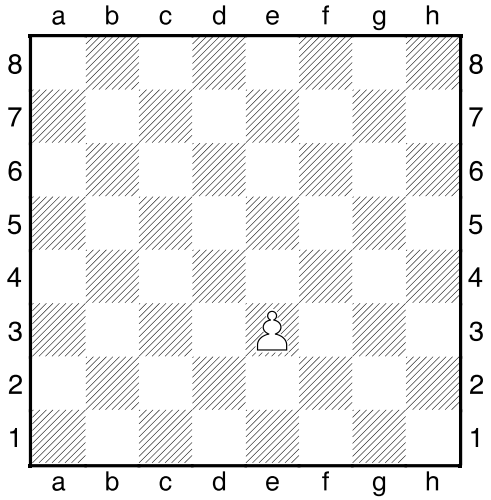

příklad Cvičná pozice

Vyznačte nebo napište KP pěšce e3.

<u>HRADIŠTĚ C, DÚ12a, 22.11.2021,</u>
<u>Taktika a koncovky</u>
(ŠK Biolek 007,1)

!!! Ke každému pěšci napište nebo vyznačte jeho kritická pole !!!

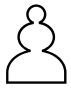

* * *

1.

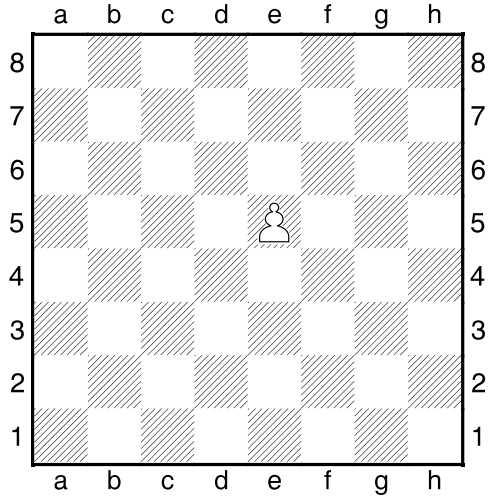

příklad Cvičná pozice

Vyznačte nebo napište KP pěšce e5.

2.

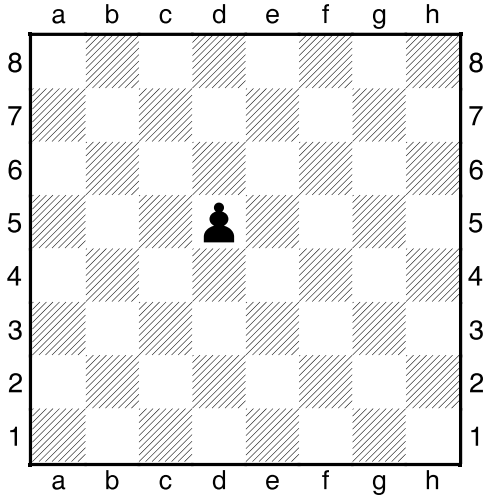

příklad Cvičná pozice

Vyznačte nebo napište KP pěšce d5.

3.

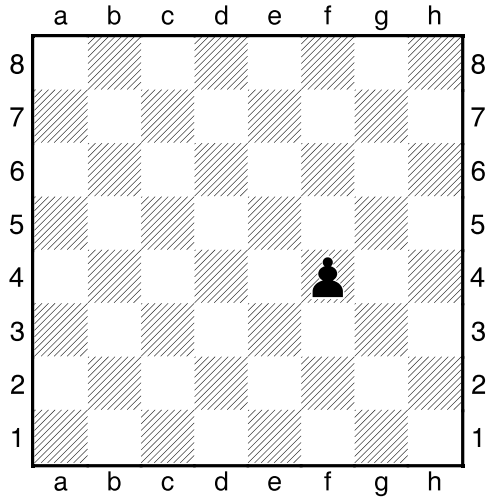

příklad Cvičná pozice

Vyznačte nebo napište KP pěšce f4.

4.

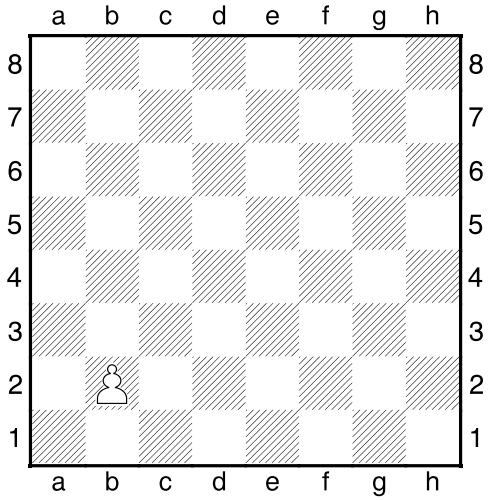

příklad Cvičná pozice

Vyznačte nebo napište KP pěšce b2.