Nom: _____

Formation du nombre : 0

Trace par-dessus les nombres, puis écris-en seul.

0 0 0 0 0 0 0

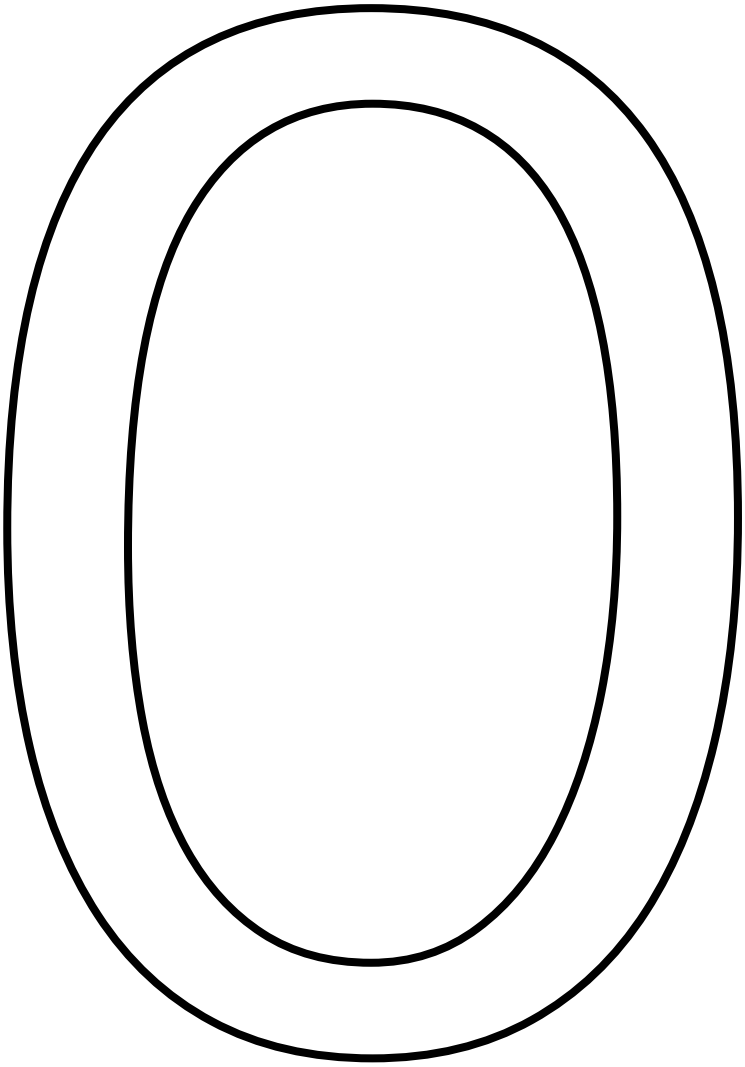

Remplis le zéro de zéros!

©Copyright 2013, www.sparklebox.co.uk

Nom: _____

Formation du nombre : 1

Trace par-dessus les nombres, puis écris-en seul.

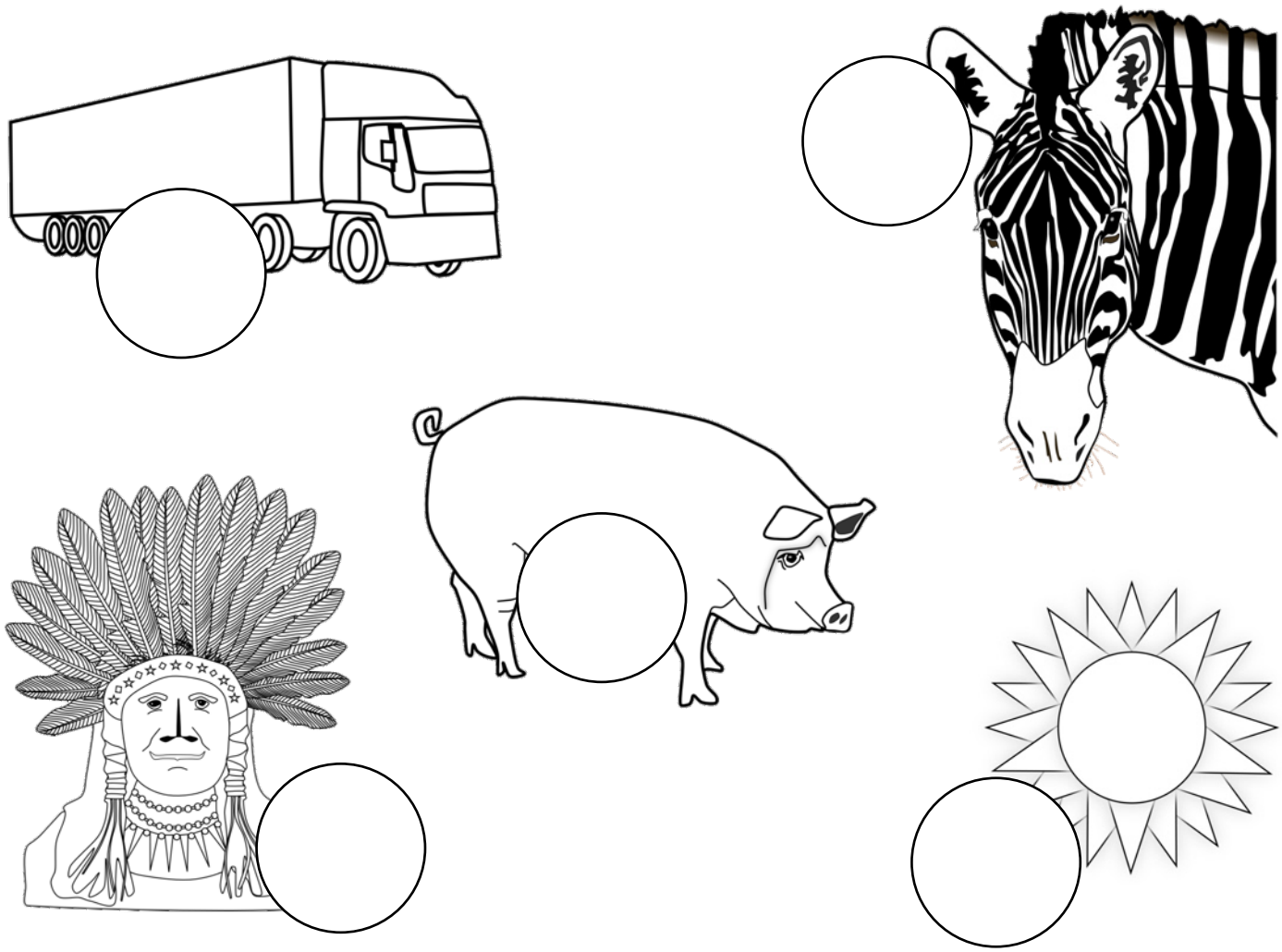

Écris combien il y en a dans les cercles à côté des images.

©Copyright 2013, www.sparklebox.co.uk

Nom: _____

Formation du nombre : 2

Trace par-dessus les nombres, puis écris-en seul.

2 2 2 2 2 2 2

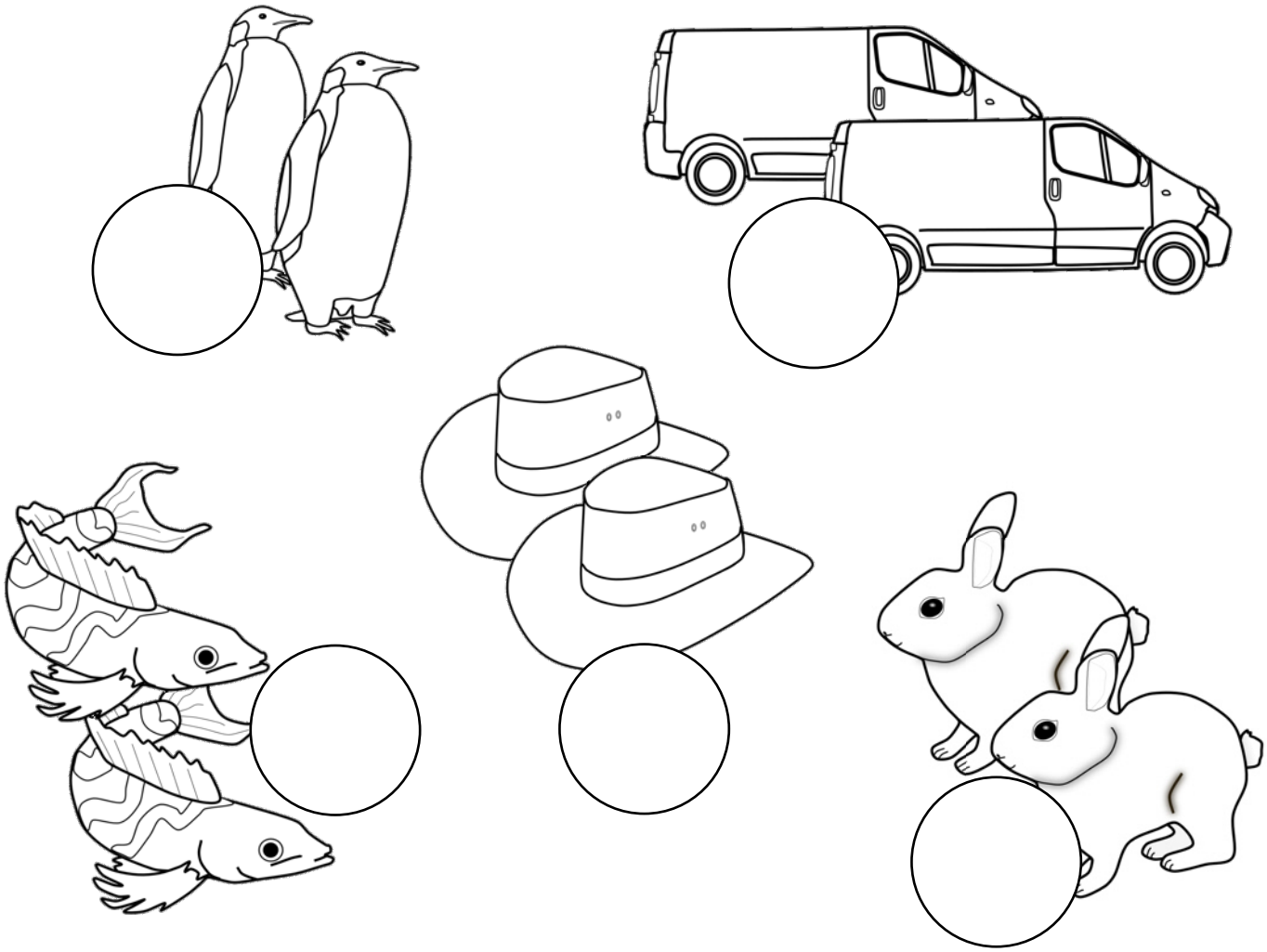

Écris combien il y en a dans les cercles à côté des images.

©Copyright 2013, www.sparklebox.co.uk

Nom: _____

Formation du nombre: 3

Trace par-dessus les nombres, puis écris-en seul.

3 3 3 3 3 3 3

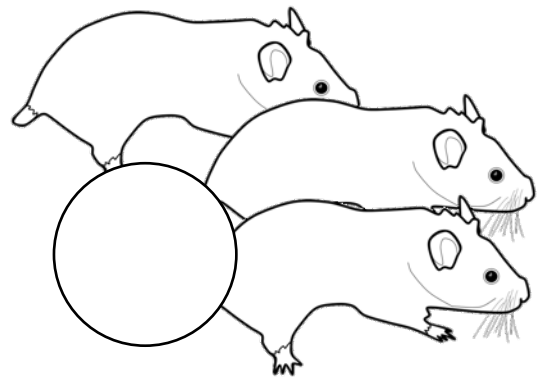

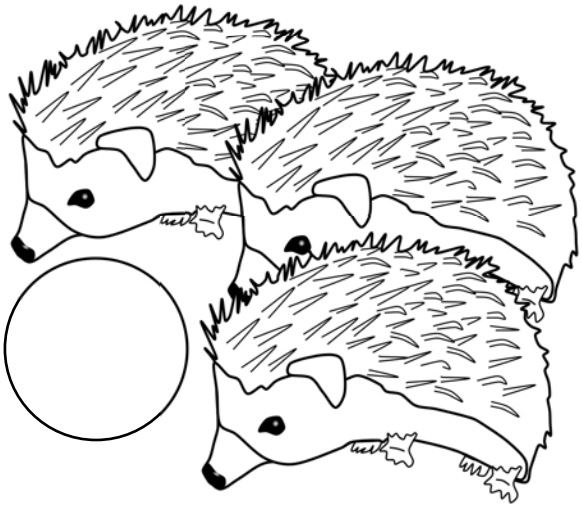

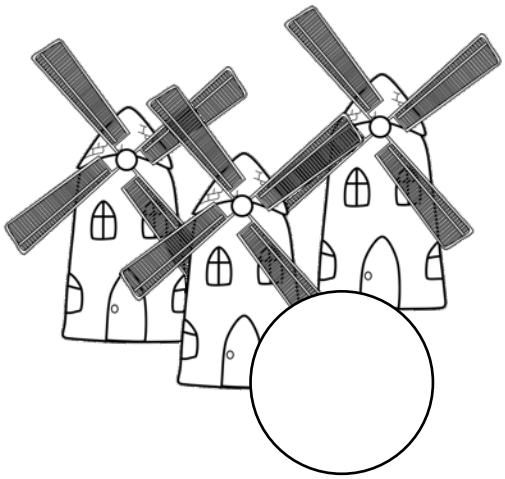

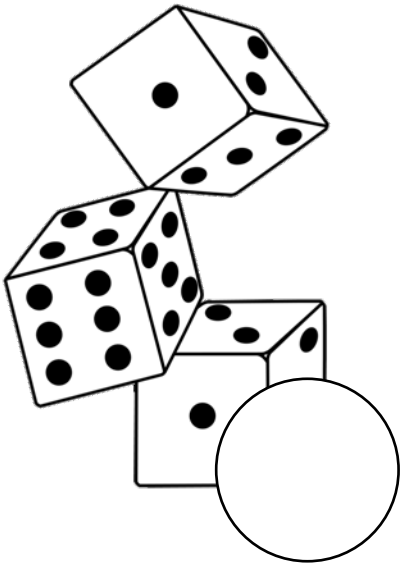

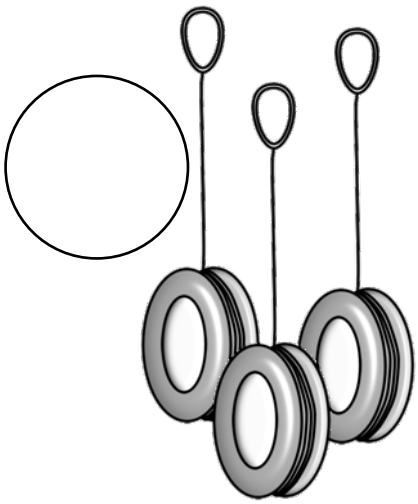

Écris combien il y en a dans les cercles à côté des images.

©Copyright 2013, www.sparklebox.co.uk

Nom: _____

Formation du nombre: 4

Trace par-dessus les nombres, puis écris-en seul.

4 4 4 4 4 4 4 4

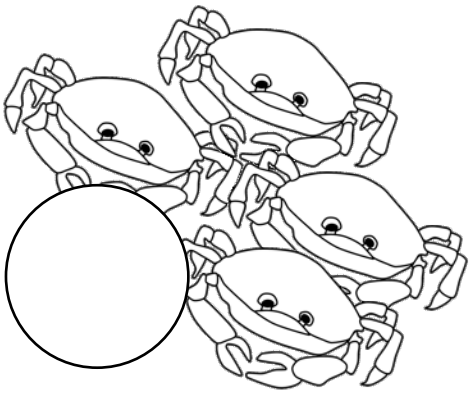

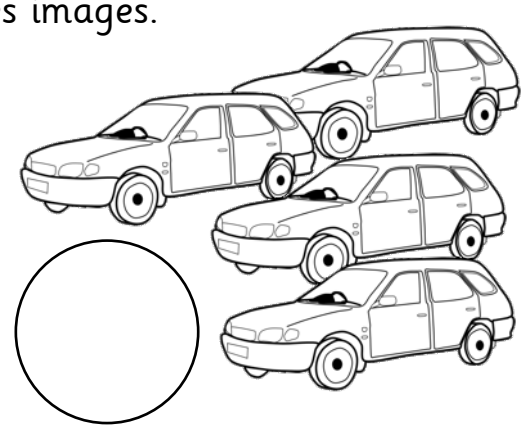

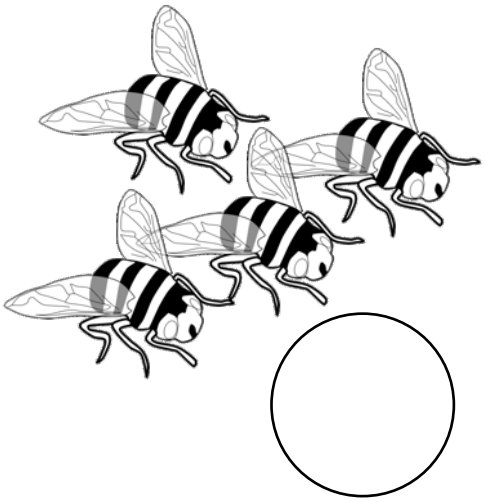

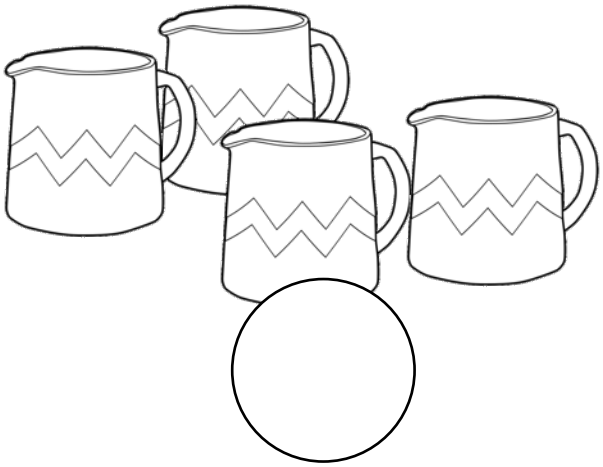

Écris combien il y en a dans les cercles à côté des images.

©Copyright 2013, www.sparklebox.co.uk

Nom: _____

Formation du nombre: 5

Trace par-dessus les nombres, puis écris-en seul.

5 5 5 5 5 5 5

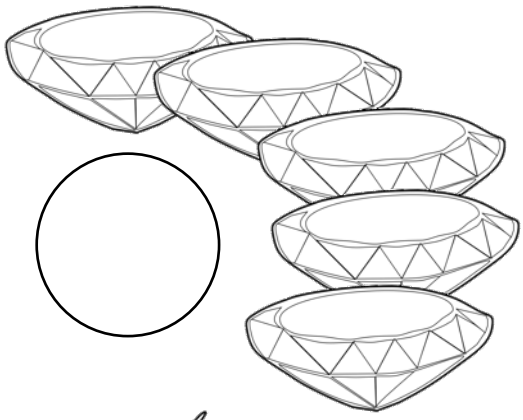

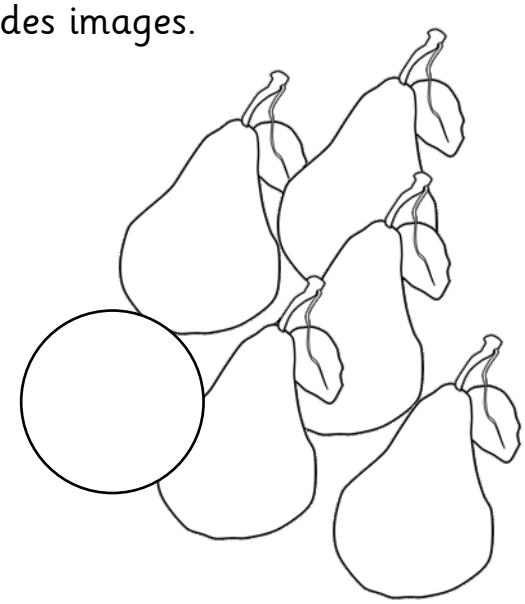

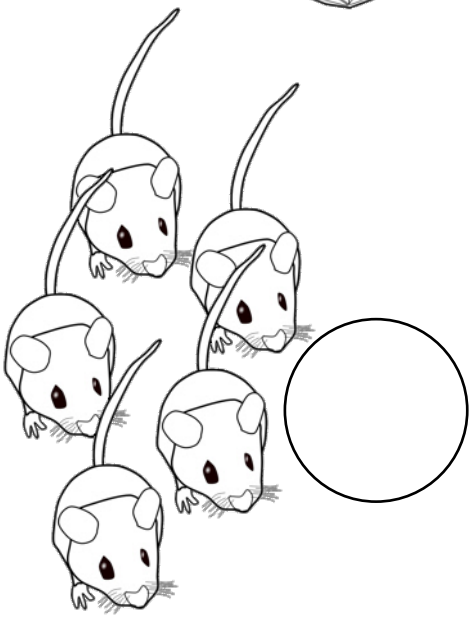

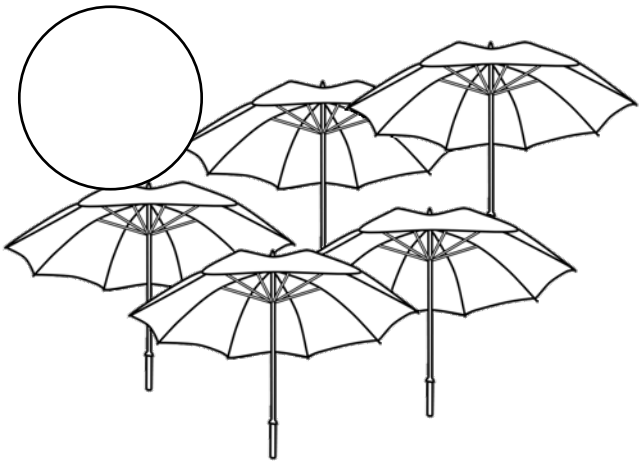

Écris combien il y en a dans les cercles à côté des images.

©Copyright 2013, www.sparklebox.co.uk

Nom: _____

Formation du nombre : 6

Trace par-dessus les nombres, puis écris-en seul.

6 6 6 6 6 6 6

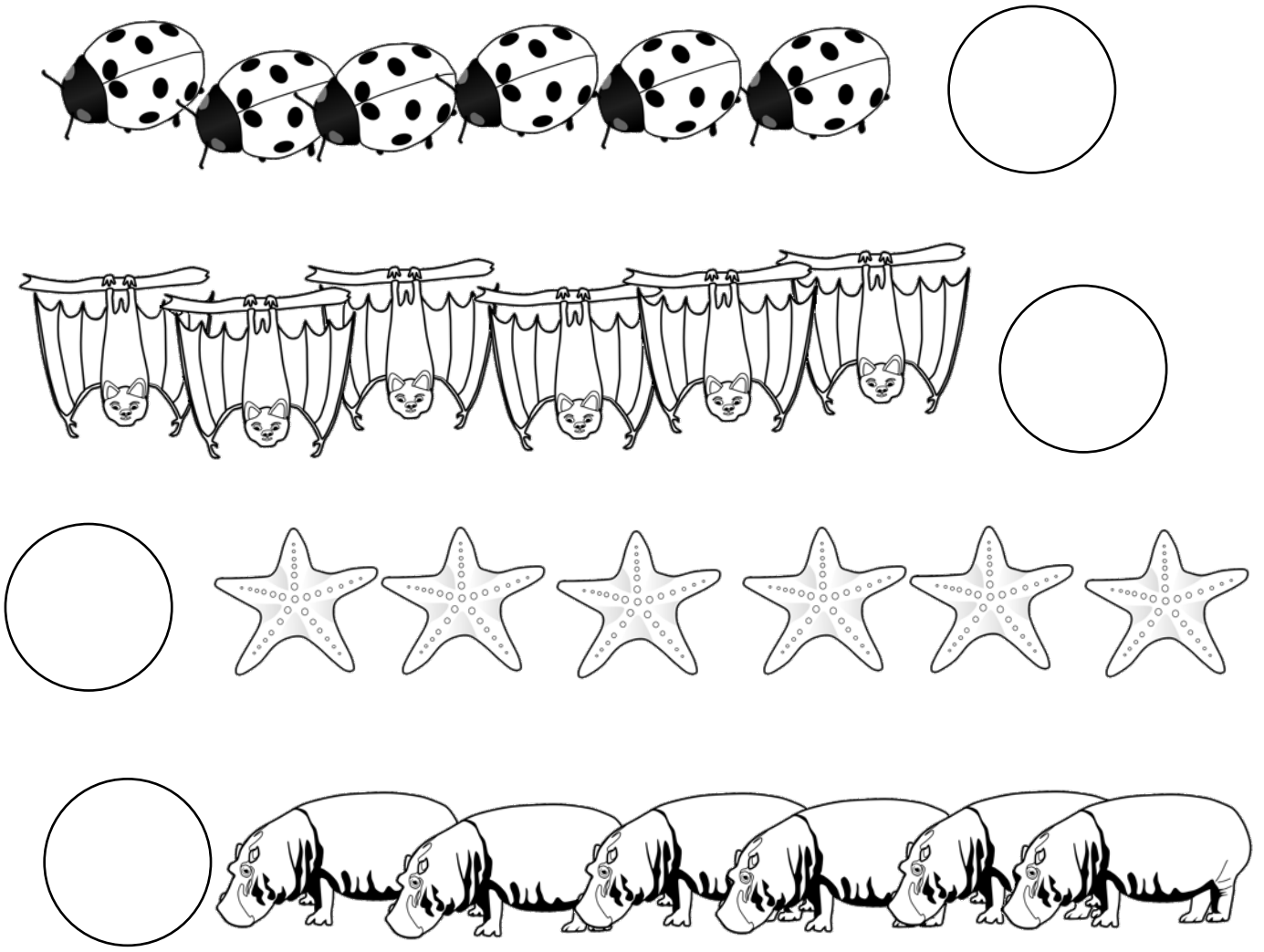

Écris combien il y en a dans les cercles à côté des images.

©Copyright 2013, www.sparklebox.co.uk

Nom: _____

Formation du nombre: 7

Trace par-dessus les nombres, puis écris-en seul.

7 7 7 7 7 7 7

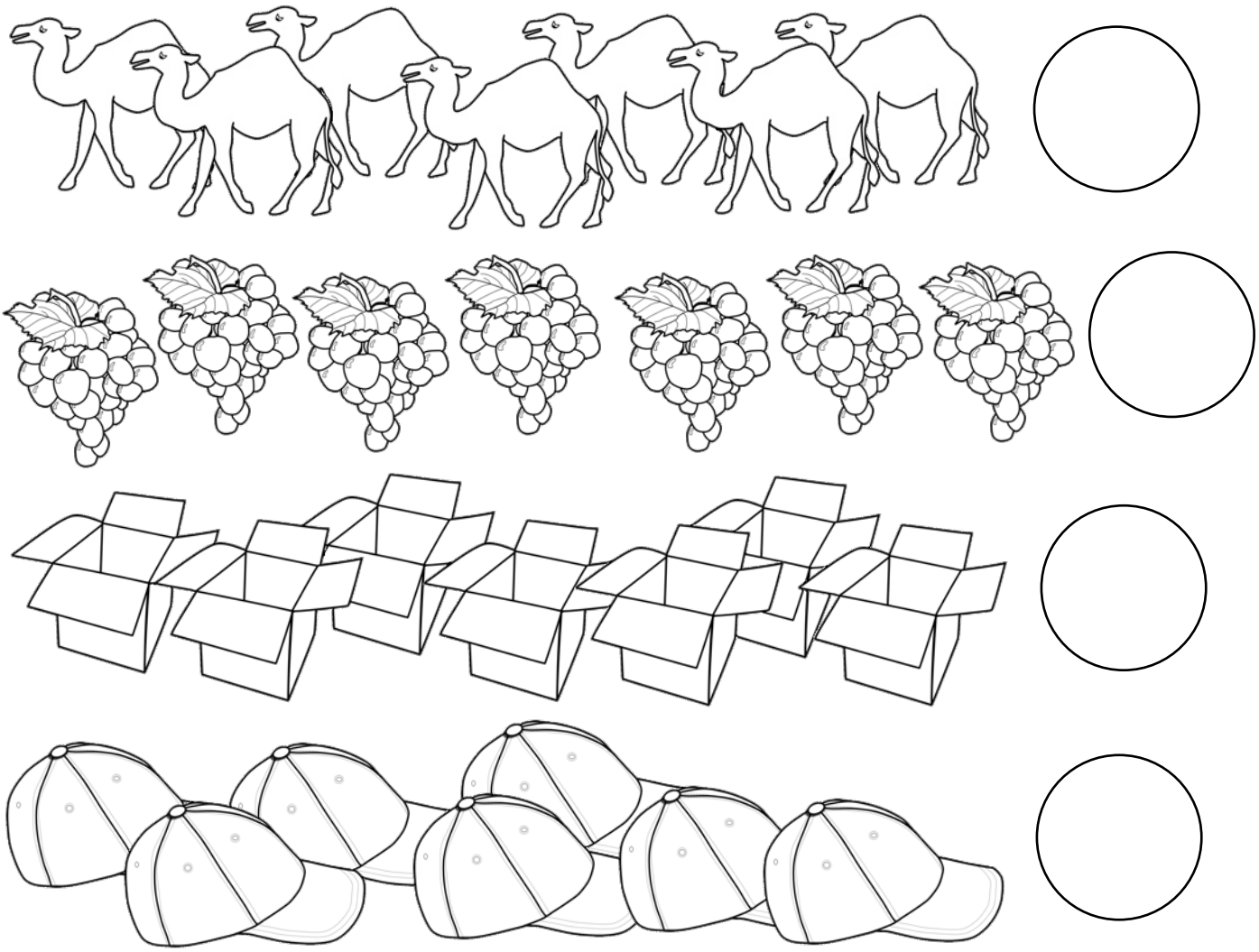

Écris combien il y en a dans les cercles à côté des images.

©Copyright 2013, www.sparklebox.co.uk

Nom: _____

Formation du nombre: 8

Trace par-dessus les nombres, puis écris-en seul.

8 8 8 8 8 8 8

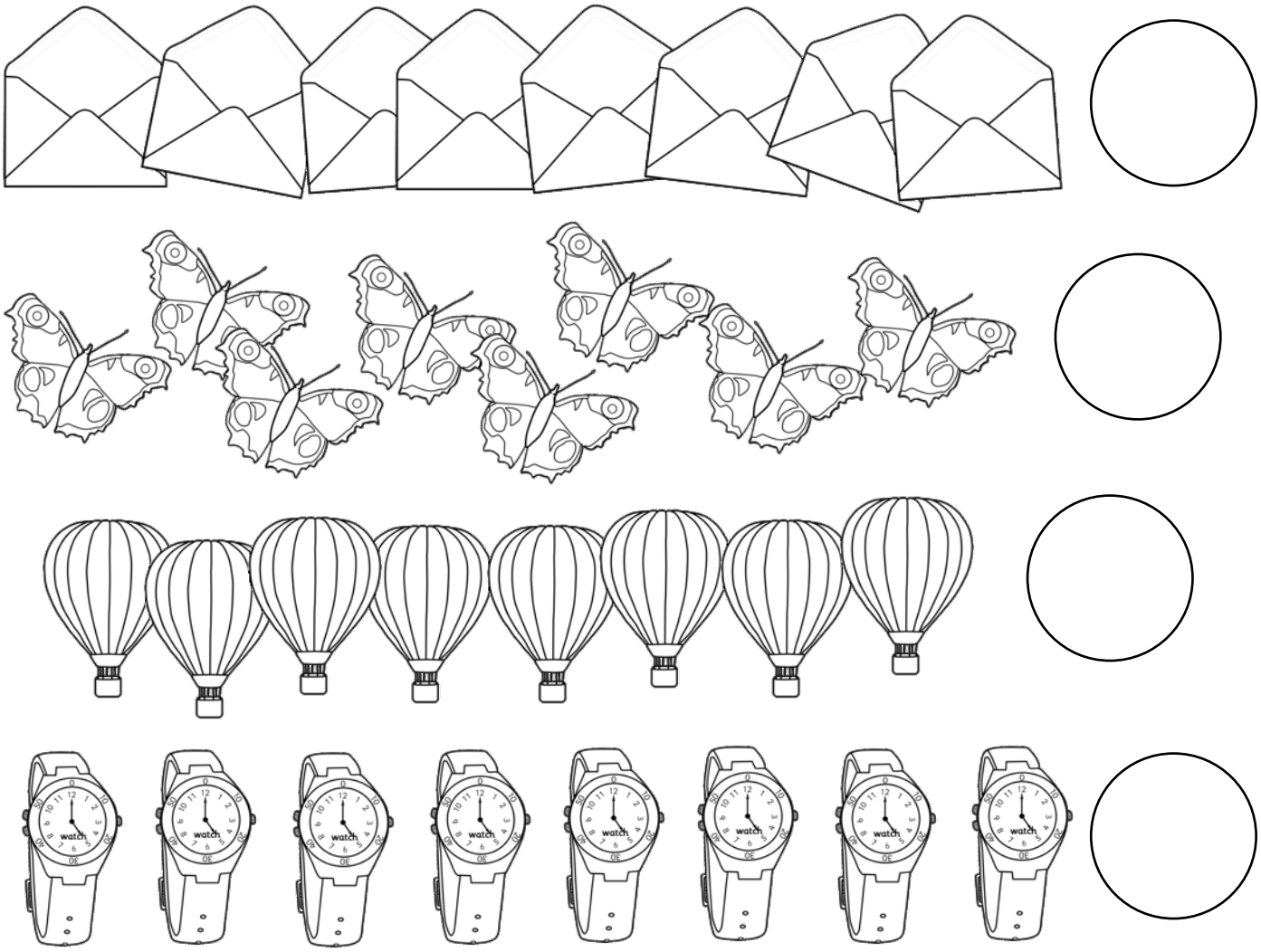

Écris combien il y en a dans les cercles à côté des images.

©Copyright 2013, www.sparklebox.co.uk

Nom: _____

Formation du nombre: 9

Trace par-dessus les nombres, puis écris-en seul.

9 9 9 9 9 9 9

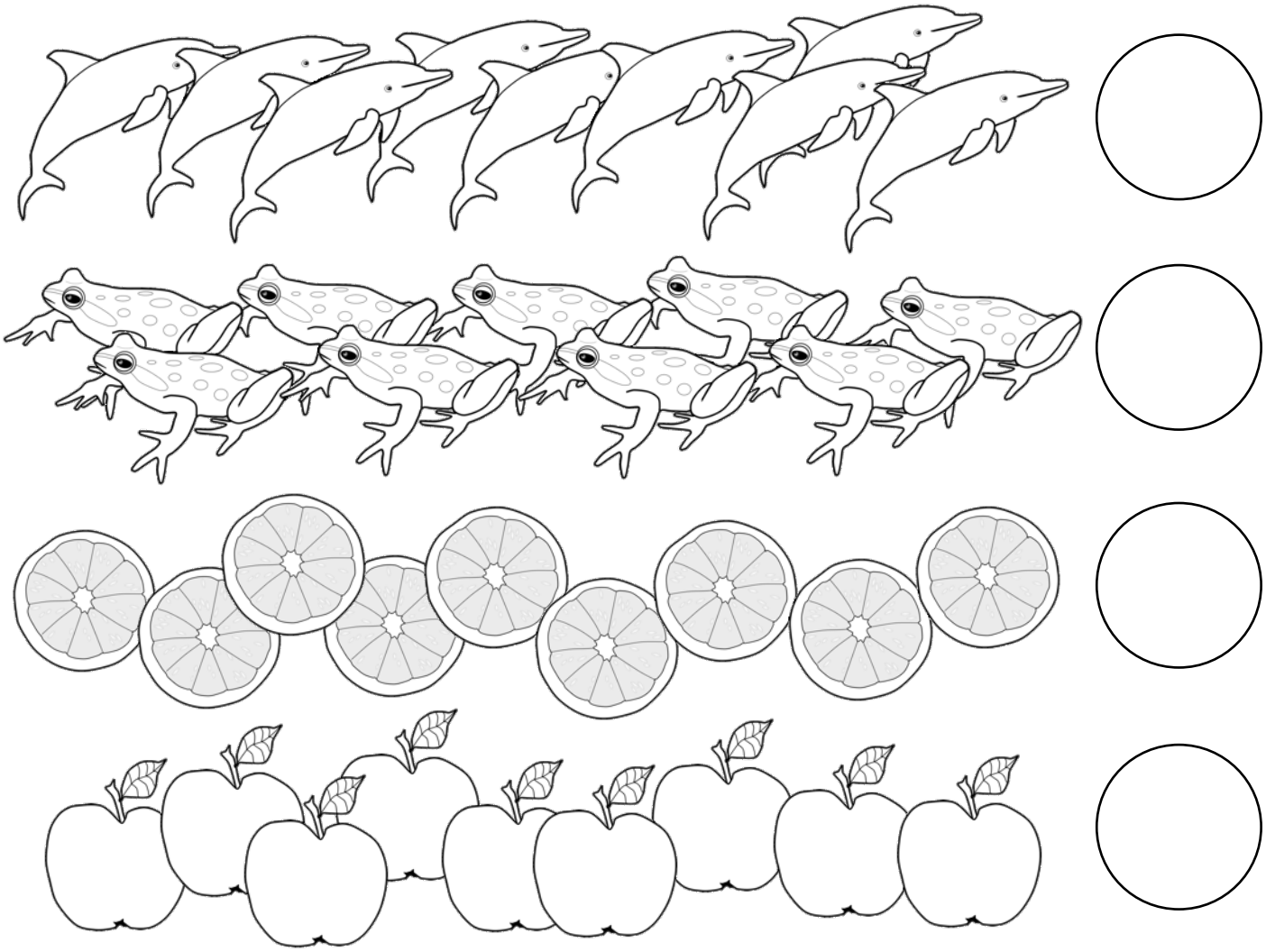

Écris combien il y en a dans les cercles à côté des images.

©Copyright 2013, www.sparklebox.co.uk