Naam: _____

Getalbegrip: 10

Trek die getalle na met jou potlood en skryf dan nog 'n paar van jou eie neer:

10 10 10 10 10 10

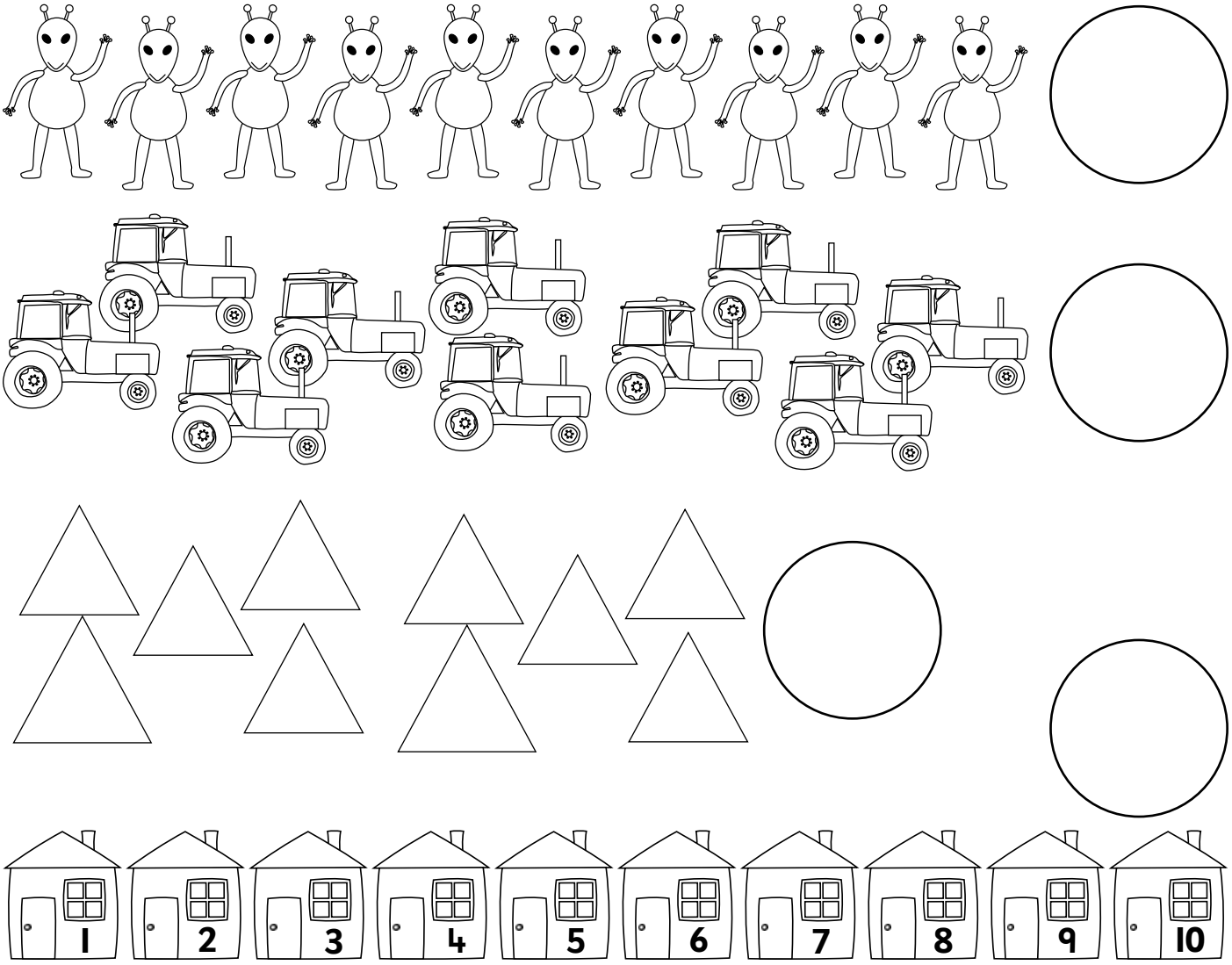

Tel hoeveel items by elke prentjie is en skryf dan die getal in die sirkel langsaan neer:

©Copyright 2011, www.sparklebox.co.uk

Naam: _____

Getalbegrip: 11

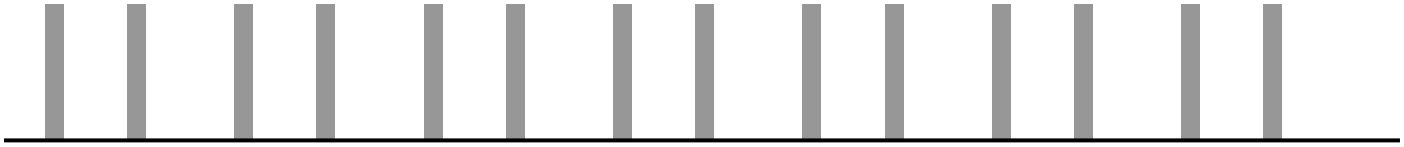

Trek die getalle na met jou potlood en skryf dan nog 'n paar van jou eie neer:

Skryf die getal 11 in elke sirkel hier onder neer:

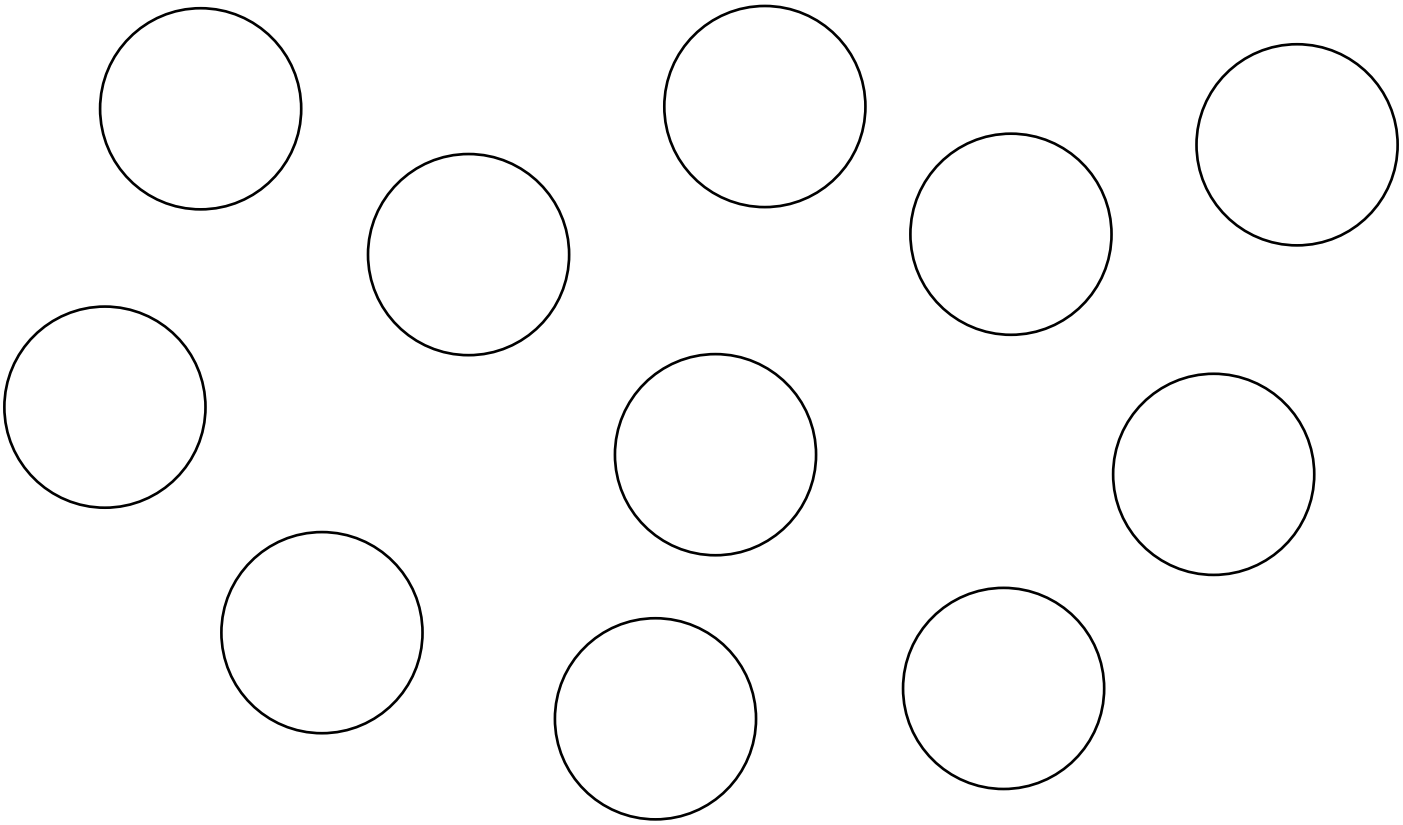

Hoeveel sirkels is daar?

©Copyright 2011, www.sparklebox.co.uk

Naam: _____

Getalbegrip: 12

Trek die getalle na met jou potlood en skryf dan nog 'n paar van jou eie neer:

12 12 12 12 12 12

Trek slegs al die getalle 12 na met 'n potlood, maar maak 'n kruis dwarsoor alle ander nommers:

12 12 12 12 12 12 9 12 10 4 7 11 12 12 12 12 8 12 12

Hoeveel 12s is daar?

©Copyright 2011, www.sparklebox.co.uk

Naam: _____

Getalbegrip: 13

Trek die getalle na met jou potlood en skryf dan nog 'n paar van jou eie neer:

13 13 13 13 13 13

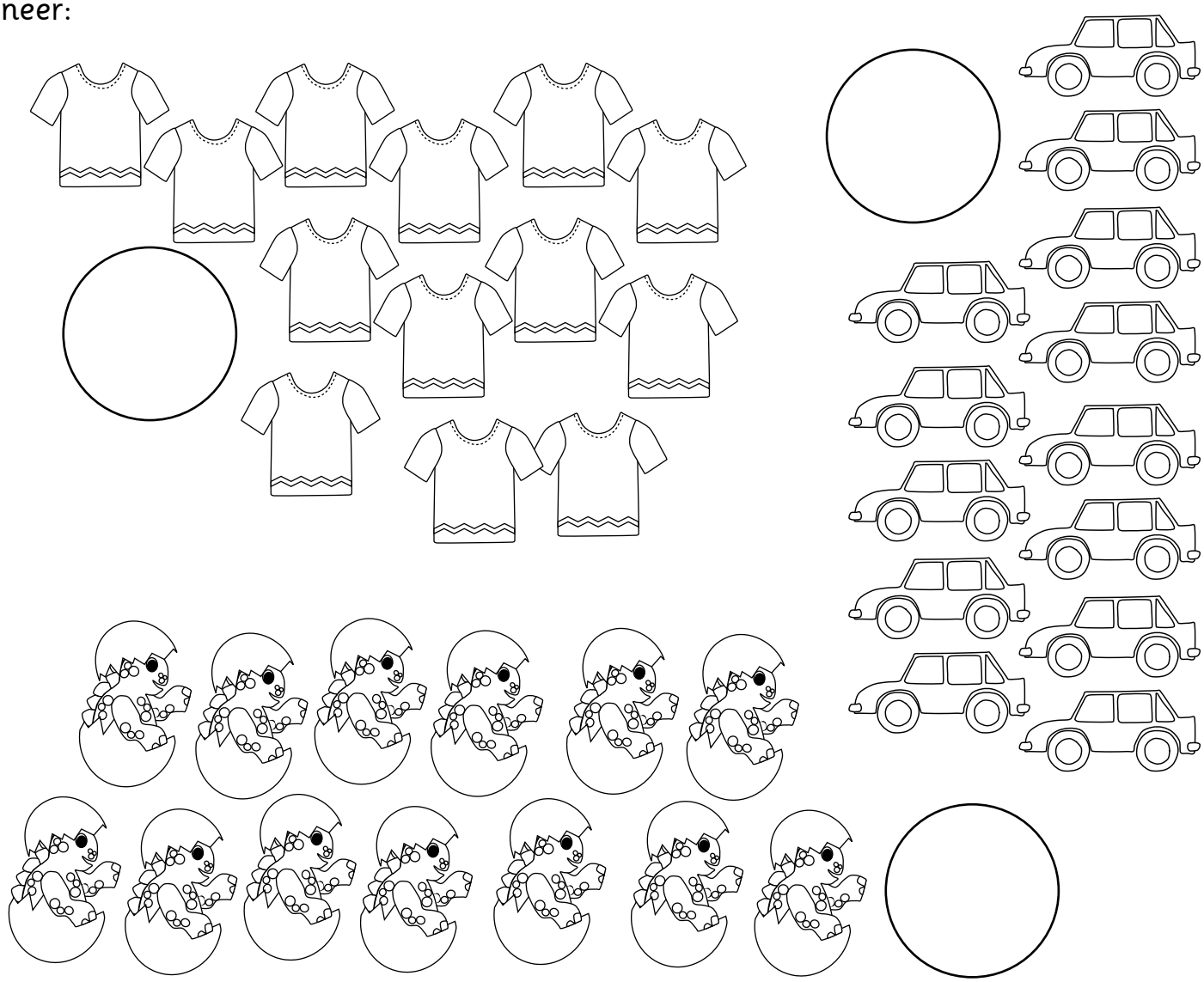

Tel hoeveel items by elke prentjie is en skryf dan die getal in die sirkel langsaan neer:

©Copyright 2011, www.sparklebox.co.uk

Naam: _____

Getalbegrip: 14

Trek die getalle na met jou potlood en skryf dan nog 'n paar van jou eie neer:

14 14 14 14 14 14

Trek slegs al die getalle 14 na met 'n potlood, maar maak 'n kruis dwarsoor alle ander nommers:

2 14 14 14 3 14

14 12 14

12 9 4

14 5 14

14 14 14

14

12 12 6 14

14

Hoeveel 14s is daar?

©Copyright 2011, www.sparklebox.co.uk

Naam: _____

Getalbegrip: 15

Trek die getalle na met jou potlood en skryf dan nog 'n paar van jou eie neer:

15 15 15 15 15 15

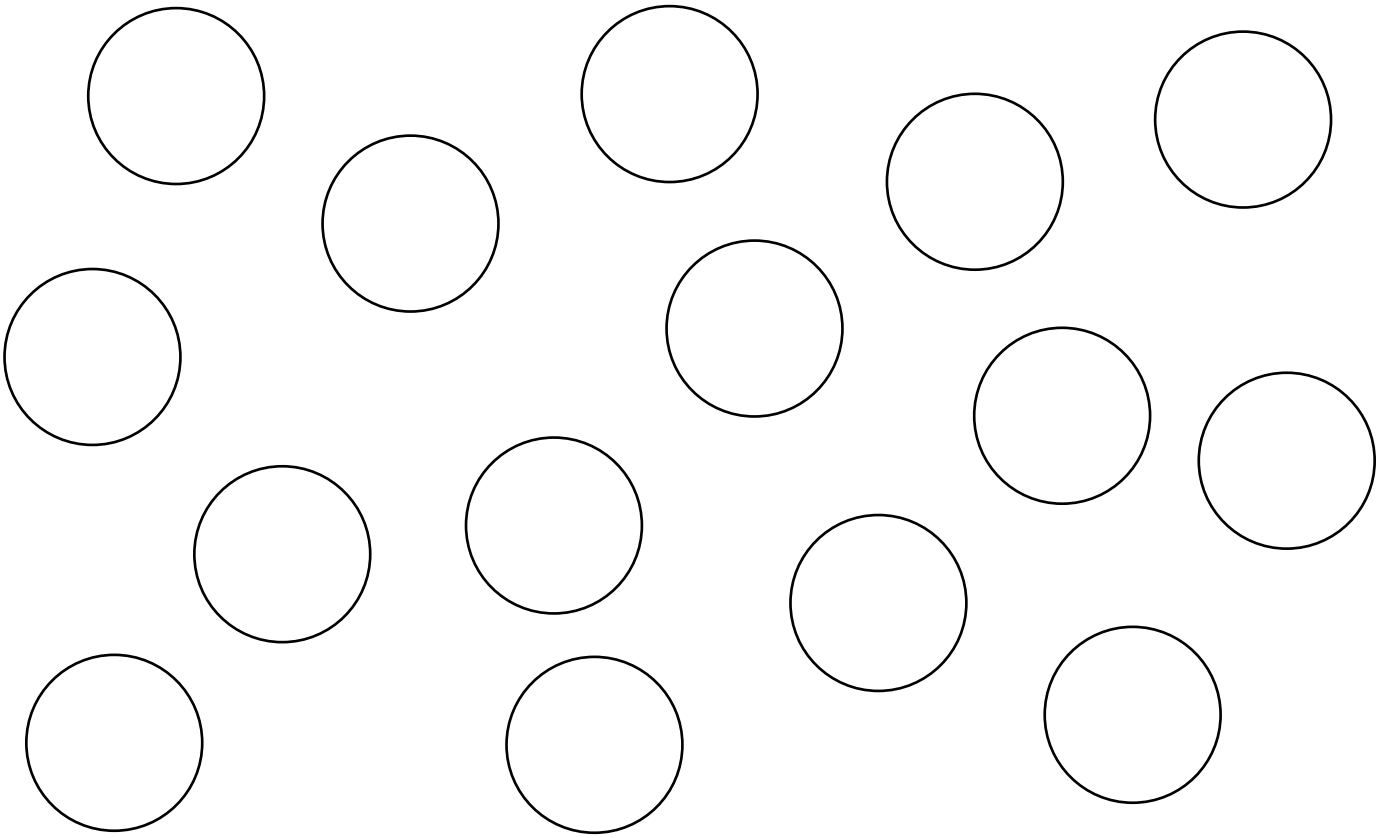

Skryf die getal 15 in elke sirkel hier onder neer:

Hoeveel sirkels is daar?

©Copyright 2011, www.sparklebox.co.uk

Naam: _____

Getalbegrip: 16

Trek die getalle na met jou potlood en skryf dan nog 'n paar van jou eie neer:

16 16 16 16 16 16

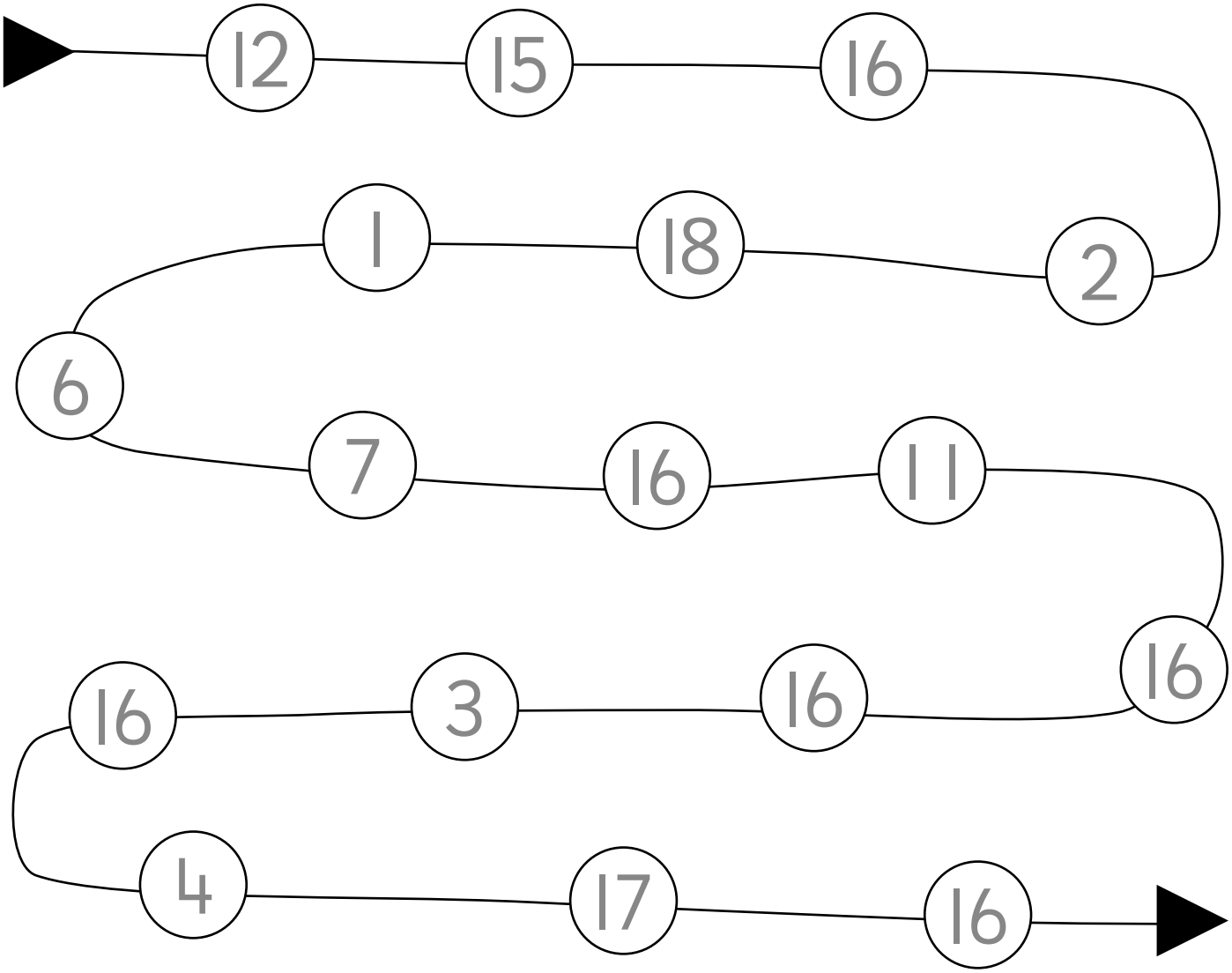

Volg met jou vinger stadig al met die lyn langs. Wanneer jy 'n 16 teëkom, skree 16 hard-op, trek die getal met jou vinger na en gaan dan verder.

©Copyright 2011, www.sparklebox.co.uk

Naam: _____

Getalbegrip: 17

Trek die getalle na met jou potlood en skryf dan nog 'n paar van jou eie neer:

17 17 17 17 17 17

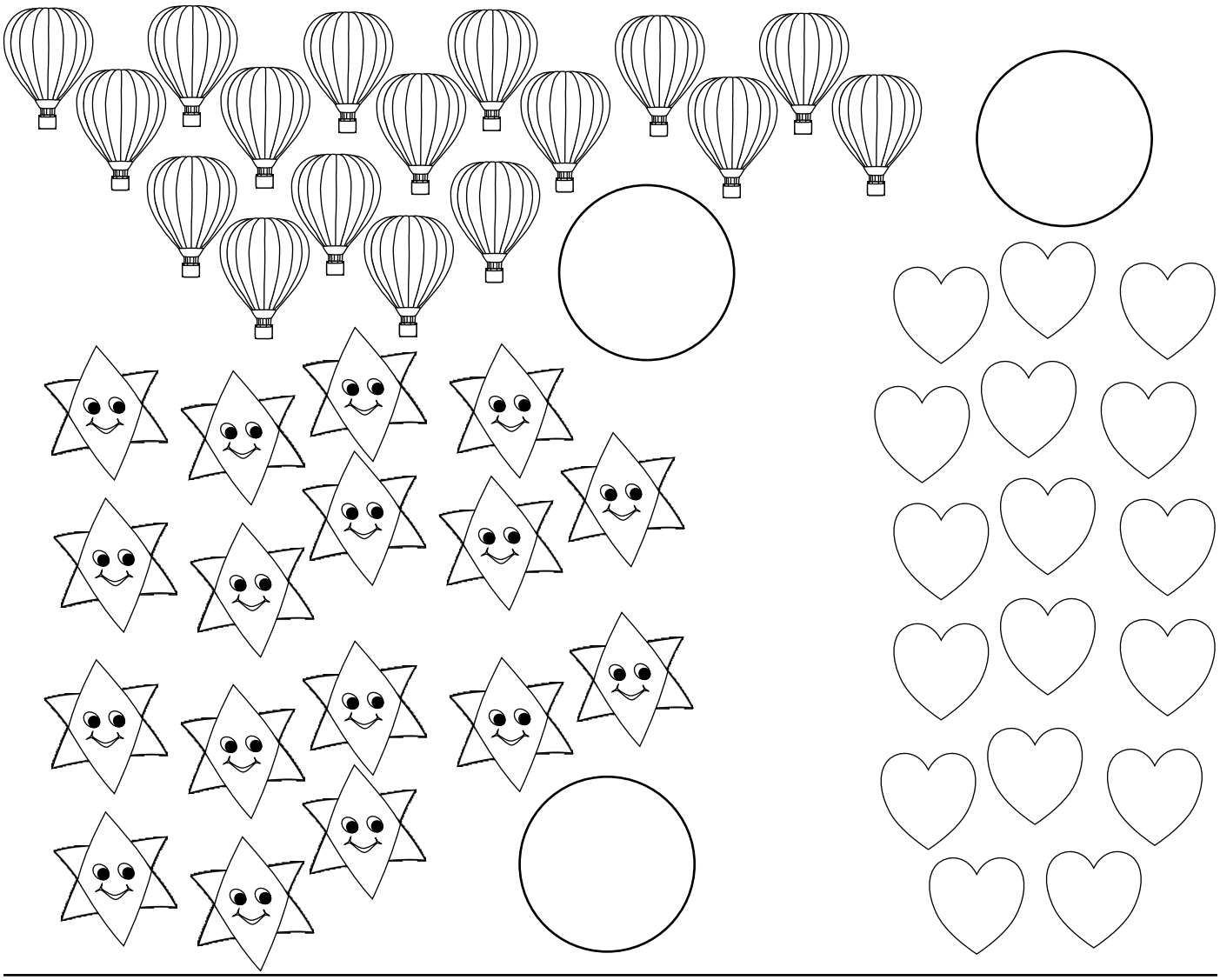

Tel hoeveel items by elke prentjie is en skryf dan die getal in die sirkel langsaan neer:

©Copyright 2011, www.sparklebox.co.uk

Naam: _____

Getalbegrip: 18

Trek die getalle na met jou potlood en skryf dan nog 'n paar van jou eie neer:

18 18 18 18 18 18

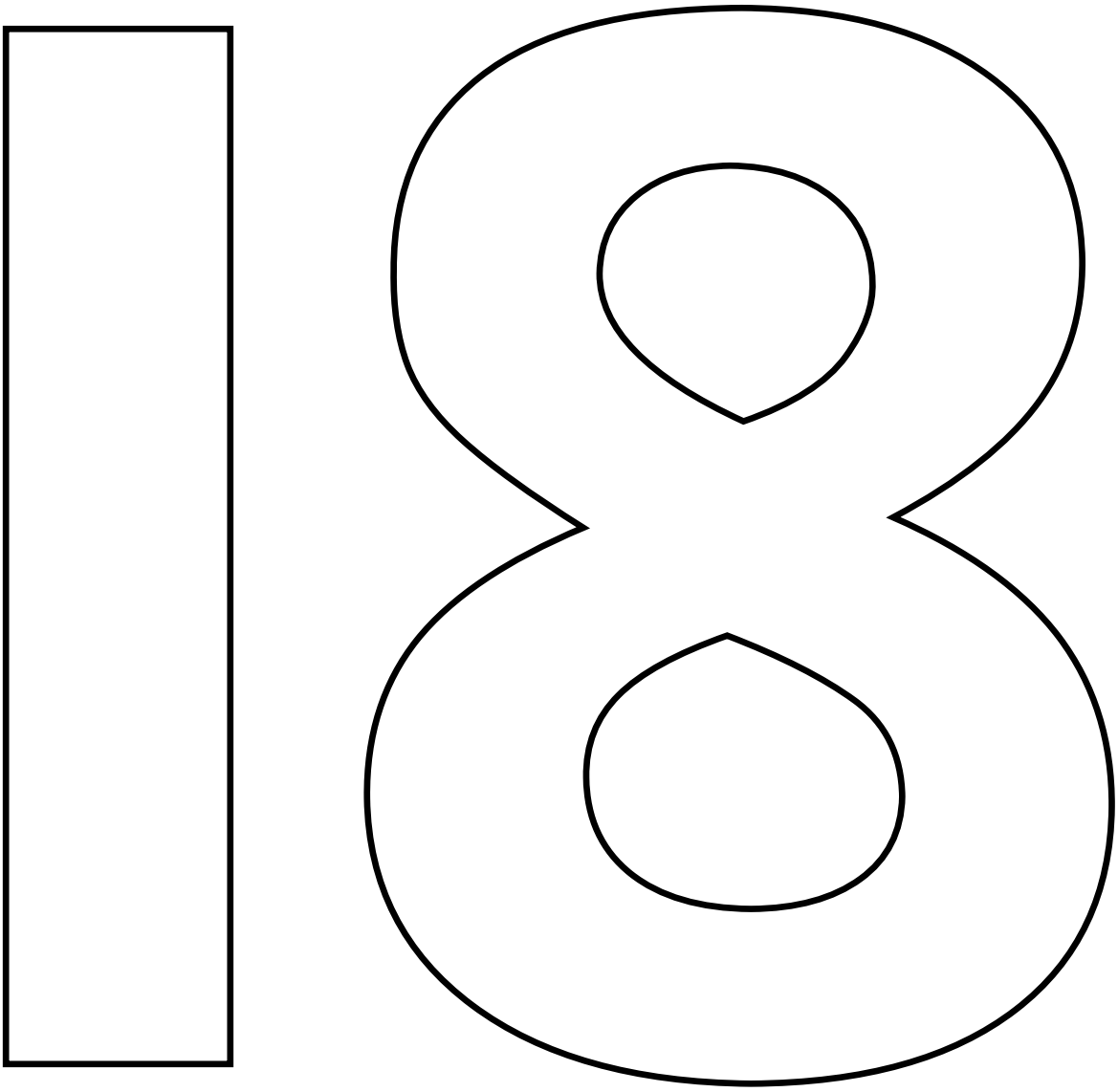

Vul die groot nommer 18 met klomp klein 18s!

©Copyright 2011, www.sparklebox.co.uk

Naam: _____

Getalbegrip: 19

Trek die getalle na met jou potlood en skryf dan nog 'n paar van jou eie neer:

19 19 19 19 19 19

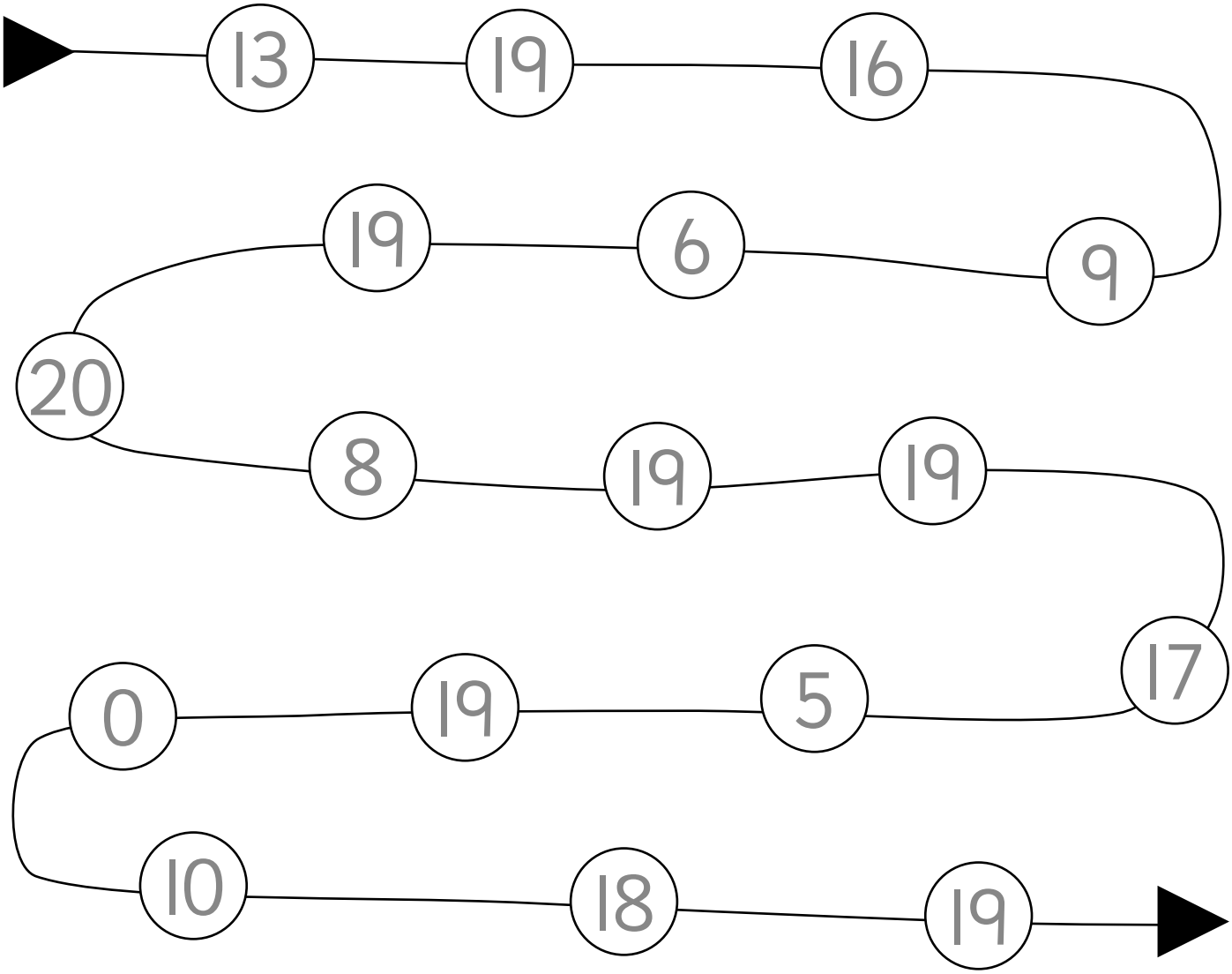

Volg met jou vinger stadig al met die lyn langs. Wanneer jy 'n 19 teëkom, skree 19 hard-op, trek die getal met jou vinger na en gaan dan verder.

©Copyright 2011, www.sparklebox.co.uk

Naam: _____

Getalbegrip: 20

Trek die getalle na met jou potlood en skryf dan nog 'n paar van jou eie neer:

20 20 20 20 20

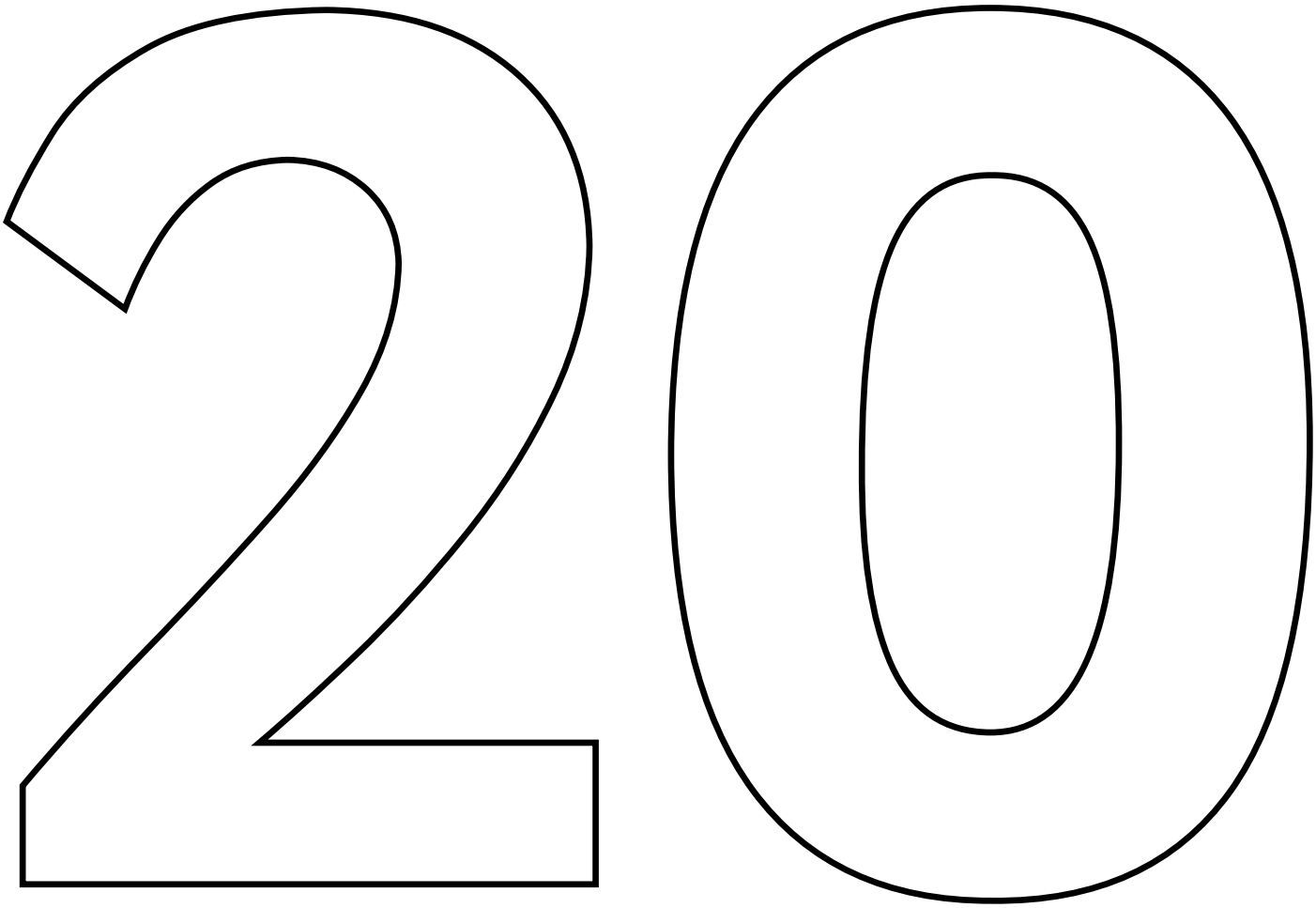

Vul die groot nommer 20 met klomp klein 20s!

©Copyright 2011, www.sparklebox.co.uk